AzmoonFree.ir

تاریخ آزمون

جمعه ۱۴۰۳/۰۵/۰۵

سؤالات آزمون
دفترچه شماره (۱)
دوره دوم متوسطه
پایه یازدهم انسانی

نام و نام خانوادگی:	شماره داوطلبی:
تعداد سؤال: ۱۳۵	مدت پاسخگویی: ۱۴۰ دقیقه

عناوین مواد امتحانی آزمون گروه آزمایشی علوم انسانی، تعداد سؤالات و مدت پاسخگویی

ردیف	عنوان درس		تعداد سؤال	وضعیت پاسخگویی	شماره سؤال از	تا	مدت پاسخگویی
۱	ریاضی و آمار	ریاضی و آمار ۱	۲۰	اجباری	۱	۲۰	۳۵ دقیقه
		ریاضی و آمار ۲	۱۰	اختیاری	۲۱	۳۰	
۲	زبان عربی	عربی زبان قرآن ۱	۱۵	اجباری	۳۱	۴۵	۲۵ دقیقه
		عربی زبان قرآن ۲	۱۰	اختیاری	۴۶	۵۵	
۳	اقتصاد		۱۵	اجباری	۵۶	۷۰	۱۵ دقیقه
۴	علوم و فنون ادبی	علوم و فنون ادبی ۱	۱۰	اجباری	۷۱	۸۰	۲۰ دقیقه
		علوم و فنون ادبی ۲	۱۰	اختیاری	۸۱	۹۰	
۵	منطق		۱۵	اجباری	۹۱	۱۰۵	۱۵ دقیقه
۶	فلسفه ۱		۱۵	اختیاری	۱۰۶	۱۲۰	۱۵ دقیقه
۷	روان‌شناسی		۱۵	اختیاری	۱۲۱	۱۳۵	۱۵ دقیقه

AzmoonFree.ir

AzmoonFree.ir

ریاضیات

۱- اگر $x=\frac{1}{2}$ جوابی از معادلهٔ درجه اول $(m-1)x^2+(2n-1)x=3-x$ باشد، مقدار $n+m$ کدام است؟

۱) ۳ ۲) ۴ ۳) $\frac{3}{2}$ ۴) چنین چیزی امکان‌پذیر نیست.

۲- عبارت $29x+1+15+12+10+28$ توسط حروف الفبا رمزگذاری شده است. معادل فارسی آن کدام است؟

۱) مرزبان ۲) مردانه ۳) مدرسان ۴) ناآرام

۳-

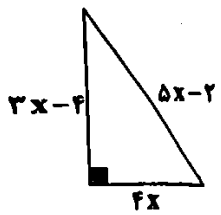

مساحت مثلث قائم‌الزاویهٔ مقابل کدام است؟

۱) ۶۰
۲) ۱۵
۳) ۷۸
۴) ۳۰

۴- یک فروشگاه کالاهای خود را با ۲۰ درصد سود می‌فروشد. اگر این فروشگاه در حراج آخر سال کالاهای خود را با ۶۰ درصد تخفیف بفروشد، قیمت خرید کالایی که آخر سال، ۹۶ هزار تومان است، چند هزار تومان بوده است؟

۱) ۱۳۰ ۲) ۱۵۰ ۳) ۲۰۰ ۴) ۱۸۰

۵- چند گوی به رنگ‌های قرمز و سبز و آبی در اختیار داریم، به‌طوری که وزن ۳ گوی آبی از وزن یک گوی قرمز ۱۰۰ گرم کم‌تر است و وزن هر گوی سبز با مجموع وزن یک گوی قرمز و ۲ گوی آبی برابر می‌باشد. اگر وزن یک بسته ۱/۵ کیلوگرمی با مجموع وزن یک گوی سبز و دو گوی قرمز و چهارگوی آبی معادل باشد، وزن هر گوی آبی چند گرم است؟

۱) ۸۰ ۲) ۳۴۰ ۳) ۵۰۰ ۴) ۱۰۰

۶- اگر معادلهٔ درجهٔ دوم $ax^2+bx+c=0$ دارای دو ریشهٔ قرینه باشد، کدام گزینه صحیح است؟

۱) $b=0$ ۲) $a=1$ ۳) $c=0$ ۴) $b=1$

۷- مجموع جواب‌های معادلهٔ $(x-1)^2-6=x-1$ کدام است؟

۱) ۲ ۲) ۳ ۳) ۱ ۴) ۴

۸- برای حل معادلهٔ درجه دوم $2x^2+6x+1=0$ به روش مربع کامل، از چه عددی در طرف دوم تساوی جذر می‌گیریم؟

۱) ۱ ۲) ۲ ۳) $\frac{11}{4}$ ۴) $\frac{7}{4}$

۹- اگر $x=3$ جواب معادلهٔ $2(1+x)+a(x-1)=14$ باشد، جواب معادلهٔ $a^2x-1=a+\frac{1}{2}x$ کدام است؟

۱) $\frac{4}{19}$ ۲) $\frac{4}{17}$ ۳) $\frac{8}{19}$ ۴) $\frac{8}{17}$

۱۰- اگر یکی از جواب‌های معادلهٔ $3x^2+3ax+a^2=3$ برابر با ۲- باشد، جواب دیگر معادله کدام است؟

۱) ۳- ۲) ۳ ۳) ۱ ۴) ۱-

۱۱- بزرگ‌ترین جواب معادلهٔ درجهٔ دوم $(x+2)^2-2\sqrt{3}(x+2)=6$ کدام است؟

۱) $-1+\sqrt{3}$ ۲) $5+\sqrt{3}$ ۳) $1+\sqrt{3}$ ۴) $3+\sqrt{3}$

۱۲-

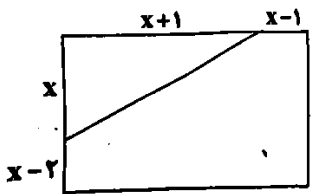

در شکل زیر مساحت مثلث $\frac{1}{4}$ مساحت مستطیل است. مساحت پنج‌ضلعی چقدر است؟

۱) ۱۶
۲) ۱۸
۳) ۲۴
۴) ۶

AzmoonFree.ir

AzmoonFree.ir

۱۳- معادلهٔ درآمد و هزینهٔ یک کارگاه به ترتیب $R(x)=16x-\frac{x^2}{4}$ و $C(x)=6(6+x)$ است. نقطهٔ سر به سر برای این کارگاه اقتصادی کدام است؟ (x تعداد کالای تولیدی است.)

۱) ۸ ۲) ۴ ۳) ۹ ۴) ۱

۱۴- حاصل ضرب جواب‌های معادلهٔ $x^4-\sqrt{3}x^2-\frac{1}{2}=0$ کدام است؟

۱) $\frac{\sqrt{3}+\sqrt{5}}{2}$ ۲) $\frac{4+\sqrt{15}}{2}$ ۳) $-\frac{4+\sqrt{15}}{2}$ ۴) $-\frac{\sqrt{3}+\sqrt{5}}{2}$

۱۵- تعداد جواب‌های معادلهٔ $\frac{\frac{1}{2}x-1}{x^2-x}+\frac{x}{x^2-1}=\frac{1}{x}$ کدام است؟

۱) صفر ۲) ۱ ۳) ۲ ۴) ۳

۱۶- دو شیر A و B با هم در حال پر کردن استخر هستند. اگر شیر A به تنهایی استخر را ۹ ساعت زودتر از شیر B پر کند و هر دو شیر با هم استخر را در ۲۰ ساعت پر کنند، شیر A استخر را در چند ساعت پر می‌کند؟

۱) ۴۵ ۲) ۳۶ ۳) ۲۴ ۴) ۳۰

۱۷- اگر $x=-2$ یکی از ریشه‌های معادلهٔ $\frac{a}{x-1}-\frac{2}{x-a}=\frac{1-a}{x+a+1}$ باشد، مجموع مقادیر ممکن برای a کدام است؟

۱) -5 ۲) -1 ۳) ۱ ۴) ۵

۱۸- اگر تفاضل عددی مثبت از ۳ برابر معکوس آن، ۸ واحد کم‌تر از دو برابر آن عدد باشد. آن عدد کدام است؟

۱) $\frac{1}{3}$ ۲) ۶ ۳) $\frac{1}{6}$ ۴) ۳

۱۹- نسبت دو عدد a و b برابر با ۲ به ۳ است. اگر به صورت و مخرج کسر $\frac{a}{b}$، ۳ واحد اضافه کنیم، مقدار کسر $\frac{1}{2}$ واحد اضافه می‌شود. a+b کدام است؟

۱) -1 ۲) ۱ ۳) $\frac{5}{3}$ ۴) $-\frac{5}{3}$

۲۰- ۱۰ کیلوگرم رنگ با غلظت ۴۰ درصد با ۵ کیلوگرم رنگ از همان نوع با غلظت ۶۰ درصد مخلوط شده است. با اضافه کردن چند کیلوگرم حلال، غلظت رنگ در مخلوط حاصل به ۲۰ درصد می‌رسد؟

۱) ۷ ۲) ۳ ۳) ۲۰ ۴) ۱۰

توجه: داوطلب گرامی، می‌توانید به سؤالات ۲۱ تا ۳۰ درس ریاضی و آمار (۲) به صورت اختیاری پاسخ دهید.

۲۱- کدام گزینه در مورد تعریف گزاره، نادرست است؟

۱) گزاره باید جمله‌ای خبری باشد.
۲) ارزش یک گزاره فقط دو حالت درست یا نادرست دارد.
۳) ارزش یک گزاره باید در همان لحظه قابل تعیین باشد.
۴) جملات عاطفی و پرسشی نمی‌توانند گزاره باشند.

۲۲- کدام عبارت یک گزاره است؟

۱) احوال شما چطور است؟
۲) دیروز هوا بارانی بود.
۳) بارش برف بسیار زیبا است.
۴) هر چه سریع‌تر به فرودگاه برو.

۲۳- در چه تعداد از حالت‌های ارزشی سه گزاره، حداقل یک گزاره دارای ارزش درست می‌باشد؟

۱) ۵ ۲) ۶ ۳) ۷ ۴) ۸

۲۴- نیما و احمد برای فعالیت کلاسی خود هر کدام تعدادی گزاره را به صورت جداگانه بررسی و برای آن‌ها جدول ارزشی رسم می‌کنند. جدول ارزشی نیما ۱۶ حالت دارد. اگر تعداد حالت‌های جدول ارزشی احمد ۸ برابر تعداد حالت‌های جدول ارزشی نیما باشد، احمد چند گزاره را بررسی می‌کند؟

۱) ۵ ۲) ۶ ۳) ۷ ۴) ۸

۲۵- اگر p درست، q نادرست و r گزاره‌ای دلخواه باشد، گزارهٔ $p\wedge(\sim(q\vee r))$ با کدام گزاره هم‌ارزش است؟

۱) r ۲) $\sim r$

AzmoonFree.ir

AzmoonFree.ir

۲۶- کدام عبارت در مورد ترکیب گزاره‌ها نادرست است؟

۱) تعداد حالت‌های ارزشی ۵ گزاره از تعداد حالت‌های ارزشی ۳ گزاره، ۲۴ حالت بیشتر است.

۲) هرگاه بخواهیم دو گزاره را با لفظ «و» ترکیب کنیم، از نماد « ∧ » بین دو گزاره استفاده می‌کنیم و آن را ترکیب عطفی دو گزاره می‌نامیم.

۳) ترکیب عطفی دو گزاره، فقط زمانی دارای ارزش درست است که هر دو گزاره درست باشند.

۴) ترکیب فصلی دو گزاره تنها وقتی درست است که هر دو گزاره درست باشند.

۲۷- نقیض گزارهٔ «چنین نیست که $\sqrt{3}$ عددی گنگ نیست» کدام است؟

۱) $\sqrt{3}$ عددی گنگ است.

۲) $\sqrt{3}$ عددی گنگ نیست.

۳) چنین نیست که $\sqrt{3}$ عددی گویا است.

۴) $\sqrt{3}$ عددی صحیح است.

۲۸- نقیض گزارهٔ «a عددی مثبت است»، در کدام مورد به درستی بیان نشده است؟

۱) a عددی مثبت نیست.

۲) a عددی منفی است.

۳) چنین نیست که a عددی مثبت است.

۴) a عددی منفی یا صفر است.

۲۹- ستون آخر جدول ارزشی گزارهٔ $(p \vee \sim q) \wedge (\sim p \vee q)$ به چه صورت است؟

۱) اگر q و p درست باشند، ارزش گزارهٔ موردنظر درست است.

۲) اگر p درست و q نادرست باشد، ارزش گزارهٔ موردنظر درست است.

۳) اگر q درست و p نادرست باشد، ارزش گزارهٔ موردنظر درست است.

۴) اگر q و p نادرست باشند، ارزش گزارهٔ موردنظر نادرست است.

۳۰- تعداد سطرهای جدول ارزشی n گزاره با یکی از ریشه‌های معادلهٔ $x^2 - 31x - 32 = 0$ برابر است. مقدار n کدام است؟

۱) ۲ ۲) ۳ ۳) ۴ ۴) ۵

زبان عربی (اختصاصی)

■■ عيِّن الصحيح في الترجمة أو المفهوم أو المفردات (۳۹ ـ ۳۱):

۳۱- «كان اغبرار الأرض كثيراً جدّاً فصيّرها الله خضرة بالمطر!»:

۱) تیره‌رنگی زمین جدّاً زیاد بود، پس خدا آن را با برف، سفید گردانید!

۲) زمین، جدّاً غبارآلود است، پس خدا با باران آن را تمیز می‌گرداند!

۳) غبارآلودگی زمین، بسیار زیاد بود، پس خدا آن را با باران سرسبز گردانید!

۴) تیره‌رنگی زمین، بسیار کم می‌شود، زیرا خدا آن را با باران سرسبز می‌گرداند!

۳۲- «كانت مسابقات كرة المنضدة تنعقد في هذه القاعة بين ستّة أفرقة خلال أربع ساعات ثمّ يطفئ لاعبان اثنان المصابيح و المكيّف!»:

۱) در این سالن بین شش تیم، مسابقات بسکتبال در خلال چهار ساعت برگزار می‌شود، سپس دو بازیکن چراغ و پنکه را خاموش می‌کنند!

۲) در خلال چهار ساعت، میان شش تیم، مسابقات تنیس روی میز در این سالن برگزار می‌شد، سپس دو بازیکن چراغ‌ها و کولر را خاموش می‌کردند!

۳) مسابقات فوتبال در این ورزشگاه میان چهار تیم در خلال شش ساعت برگزار می‌شد، سپس بازیکن دوم چراغ‌ها و کولر را خاموش می‌کرد!

۴) مسابقات تنیس روی میز در این ورزشگاه میان هشت تیم در خلال چهار ساعت برگزار شد، سپس بازیکن دوم چراغ و کولر را روشن کرد!

۳۳- «عندما كنتُ أقربُ من الحجرة السادسة، بغتةً سمعتُ صوت مكيّف الهواء منها!»:

۱) هنگامی که به اتاق ششم نزدیک می‌شدم، ناگهان صدای کولر را از آن شنیدم!

۲) زمانی که از اتاق ششم دور می‌شدم، لحظه‌ای بعد، صدای پنکه را از آن شنیدم!

۳) وقتی که به اتاق هشتم نزدیک شدم، ناگهان صدای کولر را شنیدم!

۴) هر گاه از اتاق ششم دور می‌شوم، پس صدای کولر را از آن می‌شنوم!

۳۴- «ما سمح المعلم لخمسة طلّاب أن يدخلوا الصّفّ في الحصّة الأولى لأنّهم لا يعملون بواجباتهم الدّراسيّة!»:

۱) معلم به پنج دانش‌آموز خود اجازه نداد که در زنگ اول درسی وارد کلاس شوند، زیرا آن‌ها تکالیف درسی را انجام نمی‌دادند.

۲) در زنگ درسی نخست معلم به پنج دانش‌آموز اجازه نداد که وارد کلاس شوند، زیرا آن‌ها تکالیف درسی خود را انجام نمی‌دهند.

۳) معلم در زنگ دوم درسی به چهار دانش‌آموز اجازه نمی‌دهد که وارد کلاسشان شوند، زیرا آن‌ها تکالیف درسی‌شان را انجام نمی‌دهند.

۴) در زنگ اول درسی، معلم به سه دانش‌آموز اجازه نداد که وارد کلاس شوند زیرا آن‌ها تکالیف درسی را انجام نداده بودند.

AzmoonFree.ir

AzmoonFree.ir

۳۵- أيّ كلمة تدلّ على المفرد:

۱) الشررة ۲) الإخوة ۳) الغصون ۴) الصعاب

۳۶- عيّن الخطأ:

۱) أنظُر إلى ما قال و لا تنظر إلى من قال: به آن‌چه گفته است، بنگر و به آن‌که گفته است، ننگر!

۲) ربّي ما خلقت الدنيا و نعمها باطلةً فكيف لا أشكرك؟!: پروردگارم، دنیا و نعمت‌هایش را بیهوده نیافریدی، پس چگونه تو را شکر نکنم؟!

۳) كان رئيس مصنع الخشب ينتظر أن يفرغ المصنع من العمّال: رئیس کارخانهٔ چوب منتظر بود که کارخانه از کارگران خالی شود!

۴) عندئذٍ أخبرنا الممرّض بما شاهد في المستوصف: در این هنگام، پرستار ما را از آن‌چه در درمانگاه دیده بود، باخبر کرد!

۳۷- ميّز الخطأ في توضيح الكلمات:

۱) الفستان: من الملابس النسائيّة ذات الألوان المختلفة!

۲) الغيم: بخار متراكم في السماء ينزل منه المطر!

۳) النشاط: عمل بتحرّك و سرعة!

۴) الحصّة: ساعات العمل للموظّفين و العمّال!

۳۸- عيّن الكلمة الّتي لا تناسب الأخرى في المعنى:

۱) البيت ۲) الشجرة على الرصيف ۳) المكتبة ۴) المستوصف

۳۹- ﴿و اجعل لي لسان صدق في الآخرين﴾: عيّن الأقرب إلى المفهوم:

۱) نام نیکو گر بماند ز آدمی / به کزو ماند سرای زرنگار

۲) جز راست نباید گفت / هر راست نشاید گفت

۳) دوست آن باشد که گیرد دست دوست / در پریشان‌حالی و درماندگی

۴) زبان سرخ سر سبز می‌دهد بر باد!

■■ عيّن الصحيح عن الأسئلة التالية (۴۵ ـ ۴۰):

۴۰- ميّز الخطأ في الجمل التالية:

۱) يا طفلان، لاتقربوا هذه النار أبداً.

۲) لماذا لا تحضر مريم في الصفّ هذه الأيّام؟

۳) أ عَرَفتَ كيف تصعَدُ الجبال؟

۴) قالت المعلّمة للطالبات: إفتَحنَ كُتبَكُنّ سريعة.

۴۱- ميّز الصحيح في ذكر صيغ الأفعال:

۱) لا تفقدا: مثنای مؤنّث مخاطب

۲) لا تحزن: جمع مؤنّث مخاطب

۳) رقدتا: مثنای مؤنّث مخاطب

۴) إسلمي: مفرد مؤنّث غائب

۴۲- « ..... في ..... يُساوي ..... !»؛ ميّز الصحيح للفراغات:

۱) ثمانية عشر / أربعة / واحداً و سبعين

۲) ستّة عشر / ستّة / ستّة و ثمانين

۳) أربعة / تسعة عشر / أربعة و سبعين

۴) ثلاثة عشر / سبعة / واحداً و تسعين

۴۳- عيّن الخطأ في العدد أو المعدود:

۱) ثلاثة عشر طالباً كانوا يطالعون دروسهم في المكتبة!

۲) كانت أُنبوبتانِ اثنتانِ في المصنع مُغلقتينِ!

۳) قرأتُ اليومَ ستّاً و أربعين آياتٍ من القرآن المجيد!

۴) سافرنا تسعة أيّامٍ إلى قريتنا الجميلة في فصل الصّيف!

۴۴- عيّن الضميرَين المناسبَين لِلفِعلَين «لا تَنزلانِ» و «إرْكَبا»:

۱) أنتُم / هُما ۲) هُما / هُما ۳) أنتُما / أنتُما ۴) هُم / هُنَّ

۴۵-

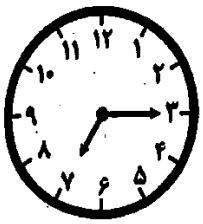

كم الساعة:

۱) السابعة إلّا ربعاً.

۲) السابعة و الرّبع.

۳) التاسعة و الرّبع.

۴) السابعة و النّصف.

AzmoonFree.ir

AzmoonFree.ir

زبان عربی (اختصاصی)

توجه: داوطلب گرامی، می‌توانید به سؤالات ۴۶ تا ۵۵ درس عربی، زبان قرآن (۲) به صورت اختیاری پاسخ دهید.

■■ **عَيِّنِ الأنسب في الجواب لِلتَّرجمة (۵۰ ـ ۴۶):**

۴۶- **(يا بُنَيَّ أقِمِ الصلاة و أمُر بالمعروف و انْهَ عن المنكر):**

۱) «ای پسر دلبند من، نمازت را اقامه کن و به کار نیکو امر کن و از کار زشت دوری نما!»

۲) «ای فرزند من، نماز بخوان و به کار پسندیده دستور بده و از کار نادرست دور شو!»

۳) «ای پسر من، نماز را به جا آور و کار خوب انجام بده و از کار ناپسند نهی کن!»

۴) «ای پسرکم، نماز را بر پای دار و به کار نیکو امر کن و از کار زشت بازدار!»

۴۷- **«كنتُ نصحت أولادي بالاقتراب إلى الأفاضل و الابتعاد عن الأراذل!»:**

۱) فرزندانم را نصیحت می‌کردم که به شایستگان نزدیک و از فرومایگان دور شوند!

۲) نصیحت من به فرزندانم نزدیک شدن به انسان‌های بافضیلت و دوری از انسان‌های رذل بود!

۳) فرزندان خود را به نزدیک شدن به شایستگان و دور شدن از فرومایگان نصیحت کرده بودم!

۴) فرزندان خودم را به نزدیک شدن به کارهای شایسته و دوری از کارهای ناپسند نصیحت کرده بودم!

۴۸- **«تختلف الأسعار حسب ..... ، أعطني بعد ..... مئة و ثلاثين ألف تومان!»؛ عيِّن الصحيح للفراغين:**

۱) النوعيّات ـ التخفيض ۲) الإعانات ـ التخفيف ۳) الذكريات ـ التخفيف ۴) المراجعات ـ التخفيض

۴۹- **عيِّن الخطأ:**

۱) لا يحبّ الله من يمشي في الأرض مرحاً: کسی که در زمین با ناز و خودپسندی راه می‌رود، محبوب خداوند نیست!

۲) إن تطلب أن تعمر الحكمة في قلبك فلا تكن متكبّراً: چنان‌چه می‌خواهی که حکمت در قلبت ماندگار شود، پس خودپسند مباش!

۳) أيّ والدين لا يريدان أن يشاهدا أولادهما في أحسن حال!؟: کدام پدر و مادری نمی‌خواهند که فرزندان خویش را در نکوترین حال ببینند!؟

۴) إنّ الصلاة عمود دينكم فحافظوا عليها في وقتها: نماز ستون دین شماست، پس در وقتش از آن محافظت کنید!

۵۰- **«بنابراین در مصرف آب صرفه‌جویی کنید!»؛ عيِّن الصحيح في التعريب:**

۱) إذ إقتصِدن في مصرف المياه! ۲) لأنّكما تقتصدان في استهلاك المياه!

۳) إذن اقتصِدوا في استهلاك الماء! ۴) ثمّ اقتصِدوا في استهلاك الماء!

■■ **عَيِّنِ الصحيح عن الأسئلة التالية (۵۵ ـ ۵۱):**

۵۱- **عيِّن «أفعل» ليس فعلاً:**

۱) له ثروة عظيمة أنفق قسماً منها في سبيل الله! ۲) أخبر أُسرتك بما وقع في المدرسة اليوم!

۳) عند اقتراب الحفلة ألبس ملابسي الأنيقة! ۴) هناك كتّاب كثيرون في مدينتنا أشهرهم أُستاذنا!

۵۲- **«إنّ صديقي ..... »؛ عيِّن الخطأ للفراغ:**

۱) من أفاضِل التلاميذ في المدرسة! ۲) أفضل الطلّاب في الصفّ أخلاقاً!

۳) تلميذ فُضلى في مدرستنا! ۴) له إجابات فُضلى عن الأسئلة!

۵۳- **عيِّن ما فيه اسم التفضيل أقلّ:**

۱) حيّ على خير العمل! ۲) خير الأمور أوسطها!

۳) إذا ملك الأراذل هلك الأفاضل! ۴) أعلم الناس من يقول «لا أعلم» أكثر!

۵۴- **عيِّن ما ليس فيه اسم التفضيل:**

۱) إجتنبوا شرّ الأعمال و هو الكذب! ۲) أنا أُحبّ الرياضة و سوف أصير لاعباً ممتازاً!

۳) أحسن الخالقين، حسّن خُلقي كما حسّنت خَلقي! ۴) أرشدنا النبيّ (ص) إلى طريق أقوم!

۵۵- **عيِّن كلمة «شرّ» تختلف عن البقيّة (من حيث المعنى):**

۱) اللّهمّ ادفَع عنّا شرّ الظالمين! ۲) من يزرع شرّاً لا يحصُد خيراً!

۳) تجنّبوا مجالسة الجهّال تأمنوا شرّهم! ۴) شرّ النّاس من لا دينَ له و لا يعتقد الأمانة!

AzmoonFree.ir

AzmoonFree.ir

اقتصاد

۵۶- کدام گزینه در ارتباط با فراز و فرود کسب و کارها نادرست است؟

۱) از هر چهار کسب و کار، تنها دو کسب و کار سال هفتم عمر خود را می‌بینند و به رشد خود ادامه می‌دهند.

۲) در ایران سالانه کم‌تر از صد هزار کسب و کار متولد و به صورت رسمی ثبت می‌شوند.

۳) کسب و کارها آفرینندگانی دارند که از کسب و کارشان مانند فرزندان خود مراقبت می‌کنند و این افراد کارآفرین نام دارند.

۴) کسب و کارها هم برای کارآفرینان از طریق درآمدزایی سود دارند و هم با رفع نیاز مردم به آن‌ها نفع می‌رسانند.

۵۷- کدام گزینه با ویژگی «سازمان‌دهنده بودن» از ویژگی‌های مشترک کارآفرینان موفق همخوانی دارد؟

۱) کارآفرینی در تلاش است تا متخصصین زمینهٔ نانوتکنولوژی را گرد هم آورد و همین‌طور لوازم مورد نیاز آن‌ها را که شامل دستگاه‌های مخصوص است، فراهم کند.

۲) فردی می‌گوید در کسب و کار خود همکارانی دارد که حتی به نوعی کارمند او به حساب می‌آیند، اما به خاطر باسواد بودن آن‌ها و داشتن دانش در آن زمینه، به او کمک شایانی در یادگیری می‌کنند.

۳) کارآفرینی علی‌رغم داشتن افت فروش، دلسرد نشده و معتقد است با به کارگیری شیوه‌های درست بازاریابی و قیمت‌گذاری مناسب می‌توان محصولات خود را دوباره به میزان خوبی بفروشد.

۴) فردی از سازمان خود در جهت شناسایی و رسیدن به موقعیت‌های مناسب کسب و کار نهایت استفاده را می‌کند و در تلاش است تا ایده‌های خود را به کمک همکارانش به بهترین شکل به تولید انبوه برساند.

۵۸- کدام گزینه راه‌حل منطقی برای کاهش زیان‌دهی شرکت است؟

۱) کاهش قیمت کالاها به مقدار زیادی که میزان تقاضا برای کالا افزایش پیدا کند.

۲) اخراج بیشتر نیروها برای کاهش هزینه‌های شرکت تولیدی، راه مناسبی است.

۳) با افزایش قیمت کالاها در جهت افزایش درآمد که منجر به کاهش ضرر می‌شود.

۴) استخدام نیروهای بازاریابی کارآزموده جهت فراهم کردن بازار مناسب‌تر برای این‌که کالاها فروش بروند.

۵۹- کدام گزینه، به ترتیب درست (ص) یا نادرست (غ) بودن عبارت‌های زیر را به درستی نشان می‌دهد؟

الف) کارآفرین ریزبین، فرصت‌های کسب و کار را زمانی که دیگران متوجه آن نمی‌شوند، می‌بیند.

ب) کسب و کاری که درآمد آن بیشتر از هزینه‌های آن باشد، ضرر کرده است و باید این ضرر را جبران کند.

ج) اگرچه هر فردی ویژگی‌هایی منحصر به فرد دارد، اما کارآفرینان موفق همه ویژگی‌های مشابهی دارند که در کسب و کار به آن‌ها کمک می‌کنند.

د) کارآفرین ریسک‌پذیر، پس‌انداز و خوش‌نامی خود را با شجاعت به میدان می‌آورد تا کسب و کار جدیدی را راه بیندازد.

۱) ص ـ غ ـ غ ـ ص ۲) غ ـ ص ـ غ ـ ص ۳) ص ـ ص ـ غ ـ غ ۴) غ ـ غ ـ ص ـ ص

۶۰- شرکتی سالیانه با استفاده از ۱۸ کارگر، ۲۸۰۰ دستگاه به قیمت ۹۶۰,۰۰۰ تومان تولید کرده و به فروش می‌رساند. با توجه به جدول زیر، این شرکت در پایان سال مالی چه مقدار سود یا زیان کرده است؟ (قیمت‌ها به تومان است.)

۱	دستمزد ماهیانهٔ هر کارگر	۲,۴۰۰,۰۰۰
۲	هزینهٔ ماهیانهٔ شرکت	۹,۰۰۰,۰۰۰
۳	اجارهٔ ماهیانهٔ دستگاه‌های تولیدی	۵,۲۰۰,۰۰۰
۴	هزینهٔ سالیانهٔ مواد اولیه	۱۶۴,۰۰۰,۰۰۰

۱) ۸۵۲,۸۰۰,۰۰۰ سود

۲) ۱,۸۳۵,۲۰۰,۰۰۰ سود

۳) ۱,۸۳۵,۲۰۰,۰۰۰ زیان

۴) ۸۵۲,۸۰۰,۰۰۰ زیان

۶۱- کدام گزینه پاسخ درستی به دو پرسش زیر در ارتباط با انواع کسب و کار می‌دهد؟

الف) کدام حالت، کسب و کار شخصی به شمار می‌رود؟

ب) هدف کدام کسب و کار، تأمین نیازمندی‌های اعضا است؟

۱) الف: یک مغازهٔ خیاطی و تعمیرکاری لباس، ۱۰ نفر را به استخدام خود درآورده است. ب: خیریه

۲) الف: یک مغازهٔ خیاطی و تعمیرکاری لباس، ۱۰ نفر را به استخدام خود درآورده است. ب: تعاونی

۳) الف: شرکتی کوچک توسط فردی اداره می‌شود، اما در نهایت او باید به باقی افراد پاسخ دهد. ب: تعاونی

۴) الف: شرکتی کوچک توسط فردی اداره می‌شود، اما در نهایت او باید به باقی افراد پاسخ دهد. ب: خیریه

AzmoonFree.ir

AzmoonFree.ir

۶۲- کدام عبارت‌ها نادرست هستند؟

الف) از طریق کاهش هزینه‌ها می‌توان درآمد خود را افزایش داد.

ب) کارآفرین باید در مواقع خاص دربارهٔ مسائلی هم‌چون موقعیت شرکت، تبلیغات و ... تصمیم‌گیری بکند.

ج) تا زمانی که فرد به تنهایی کسب و کار را به پیش می‌برد، کسب و کار شخصی است اما با استخدام کارمند کسب و کار به شکل شرکت درمی‌آید.

د) دارایی هر شرکت سهامی به تعداد سهام‌هایی است که دارد و منتشر کرده است. هر بخشی از این دارایی به کسی فروخته می‌شود و آن فرد مالک آن بخش از دارایی می‌گردد.

۱) الف ـ ب ۲) ب ـ ج ۳) الف ـ ج ۴) ب ـ د

۶۳- موارد ذکرشده در کدام گزینه همگی از معایب یا مزایای کسب و کار شرکت سهامی هستند؟

۱) هزینه‌های راه‌اندازی بالاتر ـ امکان رقابت بالاتر به علت تولید بیشتر

۲) هزینه‌های راه‌اندازی بالاتر ـ بار سنگین مسئولیت

۳) مشکل تأمین مالی ـ مالکیت کامل سود

۴) بار سنگین مسئولیت ـ امکان رقابت بالاتر به علت تولید بیشتر

۶۴- کدام گزینه به ترتیب تفاوت و شباهت «سازمان تعاونی» و «شرکت سهامی» را بیان کرده است؟

۱) در تعاونی اعضا مالک نیستند اما در شرکت سرمایه‌گذاران مالک هستند ـ سود سرمایه‌داران در هر دو به اندازهٔ میزان سرمایه‌گذاری آن‌ها است.

۲) تعاونی‌ها راحت‌تر از شرکت‌ها راه‌اندازی می‌شوند ـ در هر دو هدف کسب سود حداکثری سرمایه‌گذاران است.

۳) تعاونی‌ها راحت‌تر از شرکت‌ها راه‌اندازی می‌شوند ـ سود سرمایه‌گذاران در هر دو به اندازهٔ میزان سرمایه‌گذاری آن‌ها است.

۴) در تعاونی اعضا مالک نیستند اما در شرکت سرمایه‌گذاران مالک هستند ـ در هر دو هدف کسب سود حداکثری برای سرمایه‌گذاران است.

۶۵- کدام گزینه، به دو پرسش زیر پاسخ درستی می‌دهد؟

الف) کدام‌یک در رابطه با شرکت درست است؟

ب) کدام‌یک به درستی نقش کارآفرینان را نشان نمی‌دهد؟

۱) الف: شرکت هویت قانونی و حقوقی دارد و با آن همانند یک انسان و شخصیت حقیقی برخورد می‌شود. ب: کارآفرینان با تکیه بر دانش خود با استفاده از روش‌های قدیمی، مقدار تولید را افزایش می‌دهند.

۲) الف: شرکت هویت قانونی و حقیقی دارد و با آن همانند انسان و یک شخصیت حقیقی برخورد می‌شود. ب: کارآفرین با خطرپذیری و نوآوری خود، محصولات جدیدی را عرضه و تولید می‌کند و یا راه‌های جدیدی برای تولید کشف می‌کند.

۳) الف: به خاطر پیچیدگی‌های مدیریتی آن و عدم تأمین مالی بانکی برای ادارهٔ آن، پیچیده‌ترین نوع کسب و کار است. ب: کارآفرینان با تکیه بر دانش خود با استفاده از روش‌های قدیمی، مقدار تولید را افزایش می‌دهند.

۴) الف: به خاطر پیچیدگی‌های مدیریتی آن و عدم تأمین مالی بانکی برای ادارهٔ آن، پیچیده‌ترین نوع کسب و کار است. ب: کارآفرین با خطرپذیری و نوآوری خود، محصولات جدیدی را عرضه و تولید می‌کند یا راه‌های جدیدی برای تولید کشف می‌کند.

۶۶- با توجه به متن زیر، هزینهٔ فرصت کدام گزینه است؟

«شخصی پس از سال‌ها، پس‌اندازی را جمع کرده است. این پس‌انداز را می‌تواند در بانک قرار دهد و سالانه ۵۰ میلیون تومان سود بگیرد یا در فعالیت تولیدی به کار گیرد و ۸۰ میلیون در انتهای سال سود کسب کند. هم‌چنین برادرش به او پیشنهاد خرید خانه در محله‌ای رو به رشد را می‌دهد که می‌تواند تا آخر سال ۷۰ میلیون بر ارزش پول او اضافه شود. در نهایت وی تصمیم به خرید خانه می‌گیرد.»

۱) ۱۳۰ میلیون حاصل از صرف نظر از منافع انتخاب دو گزینهٔ دیگر ۲) ۱۰ میلیون از دست داده بابت عدم انتخاب فعالیت تولیدی

۳) ۸۰ میلیون حاصل از عدم مشارکت در فعالیت تولیدی ۴) ۵۰ میلیون حاصل از عدم سپرده‌گذاری در بانک

۶۷- کدام گزینه مثالی از تأثیر چسبیدن به وضعیت فعلی بر روی تصمیم‌گیری غیرمنطقی است؟

۱) کارخانه‌ای سالیانه صدها هزار عدد تلفن همراه تولید می‌کند. کارگری پیشنهاد می‌دهد که با تغییر رویهٔ تولید، رقم تولید افزایش پیدا کند اما مدیر کارخانه با این پیشنهاد مخالفت می‌کند.

۲) فردی رویای تأسیس کسب و کار خود را در ذهن دارد اما می‌داند چند سال قرار است طول بکشد و به فکر پس‌انداز کردن برای نیازهای آتی نیست.

۳) شخصی می‌خواهد لباس بخرد و بودجه‌ای را در نظر گرفته است. وی ترجیح می‌دهد لباسی را در حراجی متناسب با بودجه‌اش بخرد تا لباسی ارزان‌قیمت‌تر را در فروش عادی بخرد.

۴) دانش‌آموزی در سال کنکور در کلاس‌های آموزشگاهی شرکت کرده اما بعد از چند جلسه متوجه شد که کلاس برای او فایده‌ای ندارد، اما چون هزینهٔ آن را پرداخت کرده است، هم‌چنان ادامه می‌دهد.

AzmoonFree.ir

AzmoonFree.ir

۶۸- کدام گزینه در رابطه با کمیابی نادرست است؟

۱) منابع در اختیار ما کمیاب است، به این معنا که محدود است و همیشگی نیست.

۲) شما در آن واحد می‌توانید از یک چیز، دو یا چند استفاده داشته باشید، نه بیشتر.

۳) منابع در اختیار ما بی‌پایان نیست و ما به منابع در دسترس محدود شده‌ایم.

۴) در هر نقطه از زمان، هر شخص یا شرکت، مقدار معینی از نیروی کار و سرمایهٔ فیزیکی را داراست.

۶۹- کدام گزینه به پرسش‌های زیر پاسخ درست و کاملی می‌دهد؟

الف) این‌که چه چیزی را منفعت و چه چیزی را هزینه حساب کنیم، به ..... ما بستگی دارد.

ب) برای انتخاب درست باید بدانیم .....

ج) کدام‌یک تعریف صحیحی از «سهام» ارائه می‌دهد؟

د) عدم وجود ..... در ۲۰ سال پیش مانع شکل‌گیری چیزی تحت عنوان شبکهٔ اجتماعی شد.

۱) الف: ارزش‌های فرهنگی و اجتماعی ب: چگونه با در نظر گرفتن منافع و هزینه‌ها، انتخاب درست بکنیم. ج: برگه‌ای است که به واسطهٔ آن می‌توان از محل مورد نظر پول دریافت کرد. د: امکانات

۲) الف: موقعیت ب: چگونه با در نظر گرفتن منافع و هزینه‌ها، انتخاب درست بکنیم. ج: سند مالکیت که نشان‌دهندهٔ مقدار مالکیت صاحب آن سند و میزان شراکت وی در سود و زیان است. د: کارآفرین

۳) الف: ارزش‌های فرهنگی و اجتماعی ب: در حال حاضر شرایط چه چیزی نیاز دارد تا آن را تولید کنیم. ج: برگه‌ای است که به واسطهٔ آن می‌توان از محل مورد نظر پول دریافت کرد. د: امکانات

۴) الف: موقعیت ب: در حال حاضر شرایط چه چیزی نیاز دارد تا آن را تولید کنیم. ج: سند مالکیت که نشان‌دهندهٔ مقدار مالکیت صاحب آن سند و میزان شراکت وی در سود و زیان است. د: کارآفرین

۷۰-

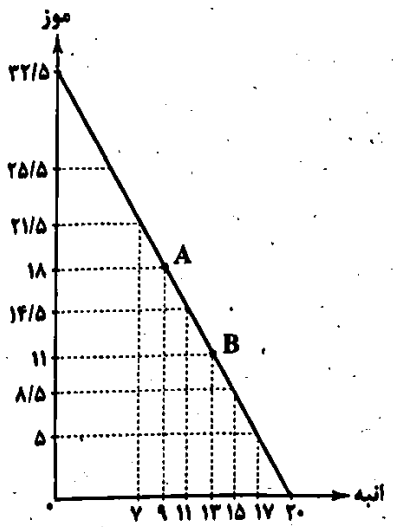

با توجه به قید بودجهٔ زیر، هزینهٔ فرصت حرکت از نقطهٔ A به B چقدر است؟

* قیمت هر کیلو موز ۱۸,۰۰۰ و هر کیلو انبه ۲۷,۰۰۰ تومان است.

۱) مصرف ۱۷۶,۰۰۰ تومان بیشتر از کالای انبه

۲) کاهش مصرف ۱۲۶,۰۰۰ تومانی انبه نسبت به قبل

۳) کاهش مصرف ۱۲۶,۰۰۰ تومانی موز نسبت به قبل

۴) مصرف ۱۷۶,۰۰۰ تومان بیشتر از کالای موز

علوم و فنون ادبی

۷۱- مصراع‌های کدام گزینه را می‌توان به صورت مستقل خواند؟

۱) مرا بی تو نه طاقت ماند و نه تاب — بکن کاری که خواهی کرد بشتاب

۲) که گر تن را جراحت بیش بودی — دلم را روح و راحت بیش بودی

۳) به دست خویش یک‌یک خار دل‌دوز — برون می‌کرد از پایش همه روز

۴) چو بسیاری دوانید آخر کار — به دشتی در کشیدش جمله پر خار

AzmoonFree.ir

AzmoonFree.ir

۷۲- موسیقی بیت‌های زیر برای مخاطب چه حس و فضایی ایجاد می‌کند؟

«رو سر بنه به بالین، تنها مرا رها کن — ترک من خراب شبگرد مبتلا کن
ماییم و موج سودا، شب تا به روز تنها — خواهی بیا ببخشا، خواهی برو جفا کن
از من گریز تا تو هم در بلا نیفتی — بگزین ره سلامت، ترک ره بلا کن
ماییم و آب دیده، در کنج غم خزیده — بر آب دیدهٔ ما، صد جای آسیا کن»

۱) غم و اندوه ۲) شادی و نشاط ۳) حیرت و شگفتی ۴) همّت و تصمیم

۷۳- در همهٔ گزینه‌ها «کاربردهای تاریخی دستور» برجسته است، به‌جز .....

۱) پس آن‌گه، مُرده کرد او خویشتن را — ز بیم جان، فروافکند تن را
۲) چو نام دل شنید از دور، روباه — جهان بر چشم او شد تیره، آن‌گاه
۳) چو صیّاد آمد، او را مرده پنداشت — نمی‌پارست روبه را کم انگاشت
۴) دگر کس گفت: ما را از همه چیز — به کار آید همی دندان او نیز

۷۴- در کدام گزینه به نام پدیدآورندهٔ «الهی‌نامه» اشاره شده است؟

۱) محرم این ره تو نه‌ای زینهار — کار نظامی به نظامی گذار
۲) جان عطّار آرزومند است — برهانش از میان بی‌کاران
۳) سعدی اگر زخم خوری غم مخور — فخر بود داغ خداوندگار
۴) گر عراقی زبان فرو بستی — آشکارا نگشتی این اسرار

۷۵- در کدام گزینه، واژه‌ای معادل با «رخت‌شوی» به کار رفته است؟

۱) نگر به پوست که دبّاغ در پلیدی‌ها — همی بمالد آن را هزار بار هزار
۲) گه شده او سبزه و من جوی آب — گه شده من گازر و او آفتاب
۳) چونک دزدی‌های بی‌رحمانه گفت: — «کی کنند آن درزیان اندر نهفت؟»
۴) چو ناپاک آید به تو آب جوی — مجو پاکی جامه از شست‌وشوی

۷۶- در کدام بیت آرایهٔ «تشبیه» وجود ندارد؟

۱) گرت ز دست برآید چو نخل باش کریم — ورت ز دست نیاید چو سرو باش آزاد
۲) گفتا برو چو خاک تحمّل کن ای فقیه — یا هر چه خوانده‌ای همه در زیر خاک کن
۳) شاکرم شاکر اگر زهر پیاپی بخشد — خوش‌دلم خوش‌دل اگر نیش دمادم دارد
۴) می حلال است کسی را که بود خانه بهشت — خاصه از دست حریفی که به رضوان ماند

۷۷- در کدام گزینه آرایهٔ «کنایه» وجود ندارد؟

۱) عاقلان خوشه‌چین از سرّ لیلی غافل‌اند — این کرامت نیست جز مجنون خرمن‌سوز را
۲) هرگزم نقش تو از لوح دل و جان نرود — هرگز از یاد من آن سرو خرامان نرود
۳) منافق‌اند و ریایی جمیع اهل بشر — بیا به صحبت یاران بی‌ریا و نفاق
۴) تار و پود هستی‌ام بر باد رفت، امّا نرفت — عاشقی‌ها از دلم، دیوانگی‌ها از سرم

۷۸- کدام گزینه برخلاف وزن نشاط‌آور بیت، مفهومی غم‌آلود دارد؟

۱) بار دگر جانب یار آمدیم — خیره نگر سوی نگار آمدیم
۲) گریه ز چشمم به امان آمده است — ناله ز آهم به فغان آمده است
۳) هر که نه گویای تو خاموش به — هر چه نه یاد تو فراموش به
۴) هر دم از این باغ بری می‌رسد — تازه‌تر از تازه‌تری می‌رسد

AzmoonFree.ir

AzmoonFree.ir

۷۹- تصویر مشترک همهٔ ابیات، گرد و غبار برخاسته از نبرد جنگ‌جویان است، به‌جز .....

۱) زمین آمد از سُمّ اسپان به جوش / به ابر اندر آمد فغان و خروش
۲) چو برخاست از دشت گردِ سپاه / کس آمد بَرِ رستم از دیدگاه
۳) که آمد سپاهی چو کوهِ گران / همه رزم‌جویانِ کندآوران
۴) ز سُمّ ستوران زرّین‌رکاب / بشد تیره رخشان رخ آفتاب

۸۰- مفهوم کدام گزینه به بیت «گر در طلبت رنجی ما را برسد، شاید / چون عشق حرم باشد، سهل است بیابان‌ها» نزدیک‌تر است؟

۱) خون ما گر ریخت در کویت چه باک / خون‌بهای ماست خاک کوی تو
۲) هر چه آید در دلم غیر تو نیست / یا تویی یا خوی تو یا جوی تو
۳) رشکم از بند قبا آید که او / ذوق‌ها می‌راند از پهلوی تو
۴) چند می‌پرسی که خسرو را که کشت / غمزهٔ تو، چشم تو، ابروی تو

توجه: داوطلب گرامی، می‌توانید به سؤالات ۸۱ تا ۹۰ درس علوم و فنون ادبی (۲) به صورت اختیاری پاسخ دهید.

۸۱- عبارت زیر معرّف کیست؟

«شاعر خوش‌ذوق و آگاهی که نکته‌یابی و انتقادهای ظریف اجتماعی او معروف است. شاعری که ناملایمات اوضاع آشفتهٔ روزگار خود را برنمی‌تافت و تزویر و ریاکاری حاکمان را در آثارش به تصویر می‌کشید. هم‌چنین در منظومه‌ای ناهنجاری‌های اجتماعی را به شیوهٔ طنز و تمثیل بیان کرده است.»

۱) حافظ شیرازی ۲) عبید زاکانی ۳) عبدالرّحمان جامی ۴) سلمان ساوجی

۸۲- «تذکرهٔ دولتشاه» به تشویق چه کسی به رشتهٔ تحریر درآمد؟

۱) بایسنقر میرزا ۲) امیر علیشیر نوایی ۳) غازان‌خان ۴) تیمور گورکانی

۸۳- «جمشید و خورشید» در چه قالبی و به تقلید از آثار کدام شاعر سروده شده است؟

۱) قصیده ـ سعدی ۲) قصیده ـ نظامی ۳) مثنوی ـ نظامی ۴) مثنوی ـ سعدی

۸۴- شخصیّت معرّفی‌شده در عبارت زیر، با کدام شخصیّت در یک قرن می‌زیسته است؟

«خاندان او از افراد بانفوذ حکومت مغولان بود. وی از نوجوانی به کارهای دیوانی پرداخت و در سفرهای متعدّدی حضور داشت و اطّلاعات فراوانی دربارهٔ تاریخ مغولان کسب کرد، که موجب تألیف کتاب ارزشمند او شد.»

۱) دولتشاه سمرقندی ۲) سلمان ساوجی ۳) شمس قیس رازی ۴) جامی

۸۵- کدام اثر به قلم «وزیر مقتدر غازان‌خان و اولجایتو» به رشتهٔ تحریر درآمده است؟

۱) المعجم ۲) تاریخ گزیده ۳) تاریخ جهانگشا ۴) جامع‌التّواریخ

۸۶- کدام گزینه دربارهٔ دوران «سبک عراقی» نادرست است؟

۱) شعر این عصر نرم و دلنشین و برخوردار از معانی عمیق انسانی و آسمانی شد.
۲) قصیده که پیش‌تر در خدمت ستایش فرمانروایان بود، کم‌رنگ شد و غزل که زبان دل و عشق بود، گسترش یافت.
۳) دلیل نام‌گذاری سبک «عراقی» این است که اکثر شاعران این دوره به هر دو زبان فارسی و عربی شعر می‌سرودند.
۴) قالب مثنوی برای ظهور عاطفه، اخلاق و عرفان میدان فراخی پدید آورد و در نمونه‌های ارزشمندی مانند مثنوی مولوی، سروده شد.

۸۷- ابیات زیر سرودهٔ کدام شاعر است؟

«در اقصای گیتی بگشتم بسی / به سر بردم ایّام با هر کسی
تمتّع به هر گوشه‌ای یافتم / ز هر خرمنی خوشه‌ای یافتم
دریغ آمدم زان همه بوستان / تهی‌دست رفتن سوی دوستان
مرا گر تهی بود از آن قند دست / سخن‌های شیرین‌تر از قند هست
چو این کاخ دولت بپرداختم / بر او ده در از تربیت ساختم»

۱) سلمان ساوجی ۲) مولوی ۳) خواجو ۴) سعدی

AzmoonFree.ir

AzmoonFree.ir

۸۸- کدام گزینه، یادآور نام اثری از شخصیّت معرّفی‌شده در عبارت زیر است؟

«از منشیان و نویسندگان توانا و از عارفان وارستهٔ سدهٔ هفتم هجری است و کتابی دارد در بیان سلوک دین و تربیت نفس انسانی.»

۱) به رویت نسبتی کردیم گل را / ز شادی در گلستان می‌نگنجند

۲) ای خداوندی که بر مرصاد جان‌ها حاکمی / جان ما را زین رصدگاه حوادث وارهان

۳) خجسته سایهٔ چتر جهان‌گشای تو را / ز هم‌نشینی خورشید عار می‌آید

۴) شاهان عجم رزم بدین‌گونه نکردند / ما دفتر شهنامه و ما نامهٔ معجم

۸۹- «سبک عراقی» به مدّت چند سال سبک غالب متون ادب فارسی بود؟

۱) ۲۰۰ ۲) ۳۰۰ ۳) ۳۵۰ ۴) ۴۰۰

۹۰- در همهٔ گزینه‌ها به نام شخصیّت‌هایی اشاره شده که در جریان حملهٔ مغول کشته شدند؛ به‌جز .....

۱) کمال‌الدّین اسماعیل ۲) جمال‌الدّین اصفهانی

۳) فریدالدّین عطّار نیشابوری ۴) نجم‌الدّین کُبری

منطق

۹۱- چرا منطق علمی کاربردی است؟

۱) زیرا مانند ورزش‌هایی مثل شنا است. ۲) زیرا با به کار بردن عملی آن می‌توان جلوی مغالطات را گرفت.

۳) زیرا تبحر در آن نیازمند تمرین و ممارست است. ۴) زیرا مانند ابزاری کاربردی در خدمت سایر علوم است.

۹۲- دایرهٔ شمول منطق و حیطهٔ کاربرد آن تا چه میزان است؟

۱) امروزه با وجود رسانه‌ها، کم‌تر به حضور منطق نیاز است و منطق، جایی که رسانه‌ها کارساز نباشند، در زندگی روزمره حضور پیدا می‌کند.

۲) منطق تنها بخش کوچکی از امور روزمرهٔ ما را تشکیل می‌دهد.

۳) برای جلوگیری از تمام خطاهای ذهنی در سراسر زندگی خود به آن نیازمند هستیم.

۴) هر کجا انسانی باشد و هر کجا سخن از فعالیت و فکر کردن و زندگی کردن باشد، منطق حضور دارد.

۹۳- کدام گزینه نادرست است؟

۱) وجه تشبیه منطق‌دان به پزشک، پیشگیری و درمان بیماری‌های اندیشه است.

۲) وجه تشبیه منطق به دوچرخه‌سواری، عملی بودن آن است.

۳) وجه تشبیه مغالطه به بیماری، اجتناب‌ناپذیری از آن است.

۴) وجه تشبیه منطق به ترازو، ارزیابی و سنجش تفکر است.

۹۴- کدام گزینه در پاسخ به استفهام «چرا» می‌آید؟

۱) خورشید در آسمان. ۲) پدیدهٔ رو آمدن سکه.

۳) رایج بودن یک عرف در منطقه. ۴) گران خریدن کاغذ عادی است.

۹۵- کدام گزینه یک تصور است؟

۱) به دانش ز یزدان شناسد سپاس / خنک مرد دانا و یزدان‌شناس ۲) بپرسیدم از مرد نیکوسخن / کسی کو بسال و خرد بد کهن

۳) چنین داد پاسخ که دانش گزین / چو خواهی ز پروردگار آفرین ۴) میاسای از آموختن یک زمان / ز دانش میفکن دل اندر گمان

۹۶- کدام گزینه دربارهٔ تصور و تصدیق درست است؟

۱) تصور هندوانهٔ درختی و موز بوته‌ای، تصور نادرستی است. ۲) نمی‌توان گفت هر تصدیق، از چند تصور تشکیل شده است.

۳) تصور و تصدیق دو بخش اصلی علم منطق هستند. ۴) می‌توان گفت لزوماً هر تصدیقی یک جملهٔ کامل است.

۹۷- در کدام گزینه، یک تعریف وجود دارد؟

۱) دست از مس وجود چو مردان ره بشوی / تا کیمیای عشق بیابی و زر شوی

۲) دلدار که گفتا به توام دل نگران است / گو می‌رسم اینک به سلامت نگران باش

۳) فغان کاین لولیان شوخ شیرین‌کار شهرآشوب / چنان بردند صبر از دل که ترکان خوان یغما را

۴) فقط به فکر خودت باش، ای دل عاشق / که خودشناسی تو جز خداشناسی نیست

AzmoonFree.ir

AzmoonFree.ir

۹۸- منشأ مغالطه در عبارت زیر چیست؟

«رئیس‌جمهور در جمهوری پنجم فرانسه هر ۵ سال عوض می‌شود.

امانوئل مکرون رئیس‌جمهور جمهوری پنجم فرانسه است.

؛ پس امانوئل مکرون هر ۵ سال عوض می‌شود.»

۱) در هر دو مقدمه، رئیس‌جمهور مفهوم است.

۲) در هر دو مقدمه، رئیس‌جمهور مصداق است.

۳) در مقدمهٔ اول، رئیس‌جمهور مفهوم و در مقدمهٔ دوم، رئیس‌جمهور مصداق است.

۴) در مقدمهٔ اول، رئیس‌جمهور مصداق و در مقدمهٔ دوم، رئیس‌جمهور مفهوم است.

۹۹- رابطهٔ علم منطق با الفاظ و معانی واژگان چیست؟

۱) منطق با صورت علوم کار دارد، فلذا با ماده و محتوای علوم کاری ندارد و نسبت به الفاظ و معانی آن‌ها بی‌تفاوت است.

۲) الفاظ و معانی تنها در سایر علوم مثل ادبیات فارسی بررسی می‌شوند.

۳) تشخیص برخی مغالطات بدون توجه به معنای آن‌ها غیرممکن است، پس منطق الفاظ را نیز بررسی می‌کند.

۴) به دلیل این‌که الفاظ در حیطهٔ صرف و نحو قرار می‌گیرند، منطق توجه زیادی به آن‌ها ندارد.

۱۰۰- چند مورد از موارد زیر، فاقد مغالطهٔ توسل به معنای ظاهری است؟

الف) روی من حساب کن، باشه دستت رو بیار جلو تا مسئلهٔ ریاضی رو روی دست حل کنم!

ب) شخصی در تفسیر غزلیات حافظ می‌گوید در این غزلیات همه جا صحبت از می و مطرب است، پس حافظ نمی‌تواند شاعری عارف و اهل معنی باشد.

ج) جسد مرد کشته‌شده توسط برادرش کشف شد.

د) دراز نشست چیست؟ وقتی یک فرد قد بلند بشینه، میگن دراز نشست.

۱) ۱ ۲) ۲ ۳) ۳ ۴) ۴

۱۰۱- کدام‌یک از موارد زیر از علل افزایش به دام افتادن در مغالطهٔ «شیوهٔ نگارش کلمات» است؟

۱) عدم رعایت اصول در انتقال شفاهی پیام ـ عدم رعایت علائم سجاوندی ـ رعایت نکردن املای درست کلمه

۲) به کار بردن الفاظ هم‌معنی ـ عدم رعایت ویرگول و نقطه ـ حرکت‌گذاری ناصحیح کلمات

۳) ویراستاری ناصحیح ـ عدم توجه به دلالت‌های گوناگون ـ بی‌توجهی به املای واژگان

۴) عدم رعایت علائم سجاوندی ـ حرکت‌گذاری ناصحیح کلمات ـ بی‌توجهی به املای واژگان

۱۰۲- مغالطهٔ روبه‌روی کدام گزینه نادرست ذکر شده است؟

۱) در فارسی، امثال قرآن زیاد است. (اشتراک لفظ)

۲) معلم خیلی حرف زد اما وقتی دهانش را دیدم کف نکرده بود. (توسل به معنای ظاهری)

۳) کودک تا پدرش را دید لباسش را مرتب کرد. (ابهام در مرجع ضمیر)

۴) ساختمان ساخته‌شده توسط مهندسان تخریب شد. (ابهام در مرجع ضمیر)

۱۰۳- در کدام گزینه، مغالطهٔ ابهام در مرجع ضمیر وجود ندارد؟

۱) پلنگی به دنبال آهو بود شکارچی به طرفش شلیک کرد.

۲) سارا کتاب‌های احمد را به برادرش داد.

۳) به نظر علی احمدی دانشجوی خوبی است.

۴) او گفت: این کتاب که می‌بینی، کتاب من است.

۱۰۴- پیش از پرداختن به مبحث تعریف، آشنا شدن با مبحث ..... لازم است.

۱) استدلال ۲) الفاظ ۳) قضایا ۴) اقسام تعریف

۱۰۵- منطق‌دانان از طریق ..... راه‌های جلوگیری از خطای اندیشه را نشان داده‌اند.

۱) آموزش علم منطق

۲) بررسی و دسته‌بندی خطاهای ذهن

۳) به کار بستن علم منطق در زندگی

۴) نشان دادن مغالطه‌ها

AzmoonFree.ir

AzmoonFree.ir

توجه: داوطلب گرامی، می‌توانید به سؤالات ۱۰۶ تا ۱۲۰ درس فلسفه (۱) به صورت اختیاری پاسخ دهید.

[redacted]

۱۰۶- کدام گزینه دربارهٔ سؤالات خاصی که گاه و بی‌گاه انسان با آن‌ها مواجه می‌شود، نادرست است؟

۱) برای فکر کردن به این دسته از سؤالات، نیازی به کنار گذاشتن اندیشه‌های روزانه نیست.

۲) این سؤالات می‌توانند ساعت‌های طولانی ذهن را به خود مشغول سازند و به تفکر وادارند.

۳) این‌که مقصود از برابری چیست یا سرانجام ما انسان‌ها چه می‌شود، نمونه‌ای از این سؤالات هستند.

۴) بررسی چنین سؤالاتی، عموماً پس از بررسی چیستی و ماهیت علم فلسفه آغاز می‌شوند.

۱۰۷- کدام گزینه مربوط به تفکر غیرفلسفی است؟

۱) چرا درد و رنج وجود دارد؟ ۲) خوشبختی و سعادت در گرو چیست؟

۳) عشق و دوستی امور خیالی و ذهنی هستند؟ ۴) چرا آب‌ها در اثر گرمای زیاد بخار می‌شوند؟

۱۰۸- کدام گزینه در خصوص سؤالاتی که در زندگی برای ما پیش می‌آید، صحیح نمی‌باشد؟

۱) این سؤالات نشان از تفکر انسان هستند.

۲) این سؤالات نشان‌دهندهٔ آن است که دانش انسان ناقص است.

۳) نشان از شروع یک سیر منطقی از معلومات به سوی مجهولات است.

۴) نشان‌دهندهٔ آن است که انسان به دنبال یافتن پاسخ سؤالات خویش است.

۱۰۹- «انتخاب معلومات مناسب با مسئله» در مراحل تفکر فلسفی، متناظر با کدام مرحله در تفکر است؟

۱) تحقق دریافت فلسفی ۲) رسیدن به پاسخ ۳) تفکر در دانش‌های قبلی ۴) طرح سؤال

۱۱۰- کدام گزینه دربارهٔ مراحل تفکر فلسفی صحیح می‌باشد؟

۱) بین آن‌ها رابطهٔ علّی و معلولی برقرار است. ۲) رجوع به معلومات در مرحلهٔ دوم صورت می‌گیرد.

۳) علت شروع آن، روبه‌رو شدن با مجهول‌ها و مسئله‌های فلسفی است. ۴) هدف نهایی در آن، طرح پرسش‌های فلسفی می‌باشد.

۱۱۱- کدام گزینه پیرامون گزارهٔ زیر، نادرست است؟

«بدون در دست داشتن پاسخ درستی برای این‌گونه سؤالات، تصمیم‌گیری‌های انسان به نتیجهٔ روشنی نخواهد رسید.»

۱) ملاصدرا دربارهٔ این‌گونه سؤالات و ویژگی‌های آن، سخن گفته است.

۲) این‌گونه سؤالات مربوط به موضوعات اساسی و بنیادین است.

۳) مقصود از این سؤالات، همان فطرت ثانی است.

۴) هر دانشی می‌تواند به پاسخ این‌گونه سؤالات بپردازد و اختصاص به فلسفه ندارد.

۱۱۲- به ترتیب در کدام گزینه جاهای خالی به درستی تکمیل شده‌اند؟

الف) رواج واژهٔ فلسفه در زمان ..... بود.

ب) مبدع احتمالی واژهٔ فلسفه، ..... بود.

ج) تلاش‌های بشر برای پاسخ قانونمند به برخی سؤالات اساسی، موجب ..... شد.

۱) سقراط ـ فیثاغورس ـ رشد علوم ۲) سقراط ـ سقراط ـ ظهور فلسفه

۳) سقراط ـ فیثاغورس ـ ظهور فلسفه ۴) فیثاغورس ـ سقراط ـ رشد علوم

۱۱۳- کدام گزینه صحیح است؟

۱) هدف و دغدغهٔ سوفیست‌ها، صرفاً پیروزی بر رقیب بود.

۲) ابزار مورد استفادهٔ سوفیست‌ها، صرفاً مغالطه بود.

۳) نتیجهٔ فعالیت آنان، بی‌اعتباری حقیقت نزد همهٔ دانشمندان بود.

۴) نمی‌توان گفت سوفیست‌ها صرفاً به وکالت و سخنوری اشتغال داشتند.

۱۱۴- نام‌گذاری فلسفه به عنوان دانش خاص، معلول چه چیزی بود؟

۱) گذشت زمان و پیشرفت دانش‌های مختلف ۲) کوشش‌های سقراط

۳) همردیف نشدن دانشمندان با سوفیست‌ها ۴) کنجکاوی و فعالیت بشر در این زمینه

AzmoonFree.ir

AzmoonFree.ir

۱۱۵- رابطهٔ فلسفه با دانش‌های «ریاضی، منطق و شیمی»، به ترتیب در کدام گزینه به درستی بیان شده است؟

۱) موضوع متفاوت، روش یکسان ـ موضوع متفاوت، روش یکسان ـ موضوع متفاوت، روش متفاوت

۲) موضوع متفاوت، روش متفاوت ـ موضوع متفاوت، روش یکسان ـ موضوع متفاوت، روش یکسان

۳) موضوع متفاوت، روش یکسان ـ موضوع متفاوت، روش متفاوت ـ موضوع متفاوت، روش متفاوت

۴) موضوع یکسان، روش متفاوت ـ موضوع متفاوت، روش متفاوت ـ موضوع متفاوت، روش یکسان

۱۱۶- کدام گزینه دربارهٔ روش فلسفه نادرست است؟

۱) در برخی مسائل فلسفی، روش تجربی کاربرد دارد.

۲) انتخاب روش مناسب در فلسفه به موضوع آن مربوط است.

۳) روش فلسفه، تعقل و تجزیه و تحلیل دانسته‌ها است.

۴) در فلسفه باید به توانایی عقل و استدلال‌های عقلی تکیه کرد.

۱۱۷- کدام گزینه دربارهٔ وجه تفاوت فلسفه با سایر علوم، صحیح نیست؟

۱) دانش فلسفه به هر شکل با ویژگی‌های موجودات کاری ندارد.

۲) دانش فلسفه دربارهٔ یک موجود خاص بحث و مطالعه نمی‌کند.

۳) فلسفه با توجه به وجه تفاوت خود، پایه و اساس سایر علوم است.

۴) دانش فلسفه، موجودیت جهان، طبیعت و انسان را مطالعه می‌کند.

۱۱۸- کدام گزینه به ترتیب اوصاف متناسب با موارد زیر را به درستی بیان می‌کند؟

الف) موضوع علوم غیرفلسفی

ب) وجود در فلسفه

۱) کلی ـ اساسی‌ترین موضوع این علم

۲) جزئی ـ تنها موضوع این علم

۳) کلی ـ تنها موضوع این علم

۴) جزئی ـ اساسی‌ترین موضوع این علم

۱۱۹- کدام مورد را نمی‌توان پرسش فلسفی دانست؟

۱) ارادهٔ آزاد واقعیت دارد یا فقط یک توهم است؟

۲) بهترین راه برای دستیابی به سعادت چیست؟

۳) آیا تفکر تابع قواعد و چارچوب خاصی است؟

۴) چه هدفی را باید در دنیا دنبال کرد؟

۱۲۰- در کدام مورد، گام‌های درست فکر کردن و قرار گرفتن در مسیر درست تفکر فلسفی، به درستی بیان شده است؟

۱) آگاهی از مجهولات و ندانسته‌ها ـ ارائهٔ استدلال صحیح ـ داشتن معیار برای پذیرش پاسخ ـ رسیدن به دریافت فلسفی

۲) روبه‌رو شدن با مجهول فلسفی ـ طرح پرسش‌های فلسفی ـ داشتن معیار برای پذیرش پاسخ ـ رسیدن به دریافت فلسفی

۳) آگاهی از مجهولات و ندانسته‌ها ـ جست‌وجوی پاسخ سؤال‌ها ـ ارائهٔ استدلال صحیح ـ داشتن معیار برای پذیرش پاسخ

۴) روبه‌رو شدن با مجهول فلسفی ـ رجوع به معلومات و تفکر در اندوخته‌ها ـ انتخاب معلومات مناسب با سؤال ـ تحقق شناخت

توجه: داوطلب گرامی، می‌توانید به سؤالات ۱۲۱ تا ۱۳۵ درس روان‌شناسی به صورت اختیاری پاسخ دهید.

روان‌شناسی

۱۲۱- به ترتیب درستی (ص) یا نادرستی (غ) هر یک از عبارت‌های زیر، در کدام گزینه به درستی آمده است؟

الف) عبارت «بروز اختلال روان در زوجین با نارضایتی زناشویی رابطه دارد» یک مسئله است.

ب) عبارت «چه رابطه‌ای بین اعتماد به نفس و پیشرفت تحصیلی وجود دارد» یک فرضیه است.

ج) نظریه در صورت تأیید به اصل تبدیل می‌شود.

۱) ص ـ ص ـ ص ۲) ص ـ غ ـ ص ۳) غ ـ ص ـ غ ۴) غ ـ غ ـ غ

۱۲۲- در چه صورتی فرضیهٔ پژوهش پذیرفته نمی‌شود؟

۱) در صورتی‌که نظریه به خوبی تعریف نشده باشد.

۲) در صورتی‌که مجموعه‌ای از قوانین و اصول مرتبط با فرضیه وجود نداشته باشد.

۳) در صورتی‌که با یافته‌های مقبول در علم تجربی مطابقت و هم‌خوانی نداشته باشد.

۴) در صورتی‌که در تمامی زمان‌ها، درست و واقعی محسوب شود.

۱۲۳- در کدام گزینه، سلسله‌مراتب بیان‌های علمی از آخر به اول، صحیح ترسیم شده است؟

۱) [illegible] ← [illegible] ← [illegible] ← نظریه

۲) [illegible] ← [illegible] ← اصول ← مسئله

۳) مسئله ← فرضیه ← نظریه ← اصول

۴) نظریه ← اصول ← فرضیه ← مسئله

AzmoonFree.ir

۱۲۴- اگر معلمی بخواهد موضوع سختکوشی دانش‌آموزان را براساس علم روان‌شناسی بررسی کند، کدام عبارت زیر بیانگر هدف دوم او خواهد بود؟

۱) ویژگی‌های دانش‌آموزان سختکوش را بیان کند.

۲) سعی کند علل مؤثر در سختکوشی یا عدم سختکوشی دانش‌آموزان را شناسایی کند.

۳) آیندهٔ تحصیلی افراد سختکوش یا غیرسختکوش را پیش‌بینی کند.

۴) کلاس درس را طوری در اختیار خود بگیرد که افراد به سمت سختکوشی تشویق شوند.

۱۲۵- کدام عبارت زیر در رابطه با اهداف علم روان‌شناسی صحیح است؟

۱) پس از پیش‌بینی یک پدیده، امکان تبیین آن به وجود می‌آید.

۲) پیش‌بینی امید به زندگی آسان‌تر از پیش‌بینی علت زنگ زدن فلزات است.

۳) به دلیل وجود ابعاد غیرجسمانی در انسان، توصیف موضوعات روان‌شناسی دشوارتر از سایر علوم است.

۴) همیشه این احتمال وجود ندارد که برای یک موضوع، تبیین‌های متفاوت و در عین حال صحیح وجود داشته باشد.

۱۲۶- اگر فردی با استفاده از روش‌های فلسفی جهان را دارای خالقی توانمند بداند، از کدام روش کسب آگاهی و معرفت استفاده کرده است؟

۱) روش تجربی ۲) شهود ۳) استناد به وحی ۴) عقل

۱۲۷- به ترتیب عبارت‌های «به دنبال چیزی بودن» و «تابع قواعد مشخصی بودن»، بیانگر کدام مفاهیم در تعریف روش علمی هستند؟

۱) فرآیند ـ نظام‌دار بودن ۲) فرآیند ـ موقعیت نامعین

۳) جست‌وجو ـ نظام‌دار بودن ۴) جست‌وجو ـ موقعیت نامعین

۱۲۸- کدام تعریف زیر از «شخصیت» موجب می‌شود تا همهٔ افراد با مطالعهٔ آن به برداشت یکسان یا تقریباً یکسانی دست یابند؟

۱) مجموعه‌ای از ویژگی‌های ارثی و محیطی، شخصیت را تشکیل می‌دهد.

۲) آن‌چه که دیگران ما را با آن می‌شناسند، شخصیت نام دارد.

۳) نمره‌ای است که از آزمون شخصیت نئو کسب می‌شود.

۴) رفتاری است که جایگاه ما را در ارتباط با دیگران نشان می‌دهد.

۱۲۹- کدام‌یک از فعالیت‌های زیر، با بقیه متفاوت است؟

۱) احمد با یادآوری خاطرات گذشتهٔ خود، گریه می‌کند. ۲) سعید خود را در موقعیت شغلی دلخواهش تصور می‌کند.

۳) سمانه از این‌که دوستان خوبی دارد، به خود افتخار می‌کند. ۴) مسعود با نگاه به مادرش، یاد مهربانی‌های او می‌افتد.

۱۳۰- تعریف مرحلهٔ دوم شناخت پایه، در کدام گزینه به درستی بیان شده است؟

۱) انتخاب یک یا چند محرک احساس‌شده ۲) به معنای دریافت و فهم بیشتر است.

۳) فرآیند استفاده از اطلاعات موجود در حافظه ۴) فرآیند تفسیر و معنابخشی به محرک‌های انتخابی

۱۳۱- شناخت شکل‌گرفته در کدام گزینه پایدارتر است؟

۱) خرید دوچرخه براساس اندازه ۲) انتخاب لباس براساس مدل

۳) خرید ساعت براساس رنگ ۴) خرید اسباب‌بازی براساس دوام

۱۳۲- کدام عبارت زیر در رابطه با روش‌های جمع‌آوری اطلاعات صحیح است؟

۱) وجود پیش‌داوری در مشاهده بلامانع است.

۲) متخصصان مجاز نیستند که مشخصات فردی آزمون‌دهنده‌های خود را به صورت عمومی منتشر کنند.

۳) از ویژگی‌های مشترک مصاحبه و گفت‌وگوی معمولی، سازمان‌یافته بودن آن‌ها است.

۴) پرسش‌نامه ابزاری برای کمّی کردن ویژگی‌های روان‌شناختی است.

۱۳۳- دانشمندان به وسیلهٔ کدام اقدام زیر، موقعیت‌های ناشناخته و مجهول را شناسایی می‌کنند؟

۱) آزمایش فرضیه ۲) ابداع نظریه ۳) طرح مسئله ۴) پایه‌گذاری اصل

۱۳۴- در کدام روش جمع‌آوری اطلاعات، براساس پاسخ داده‌شده، پرسش بعدی مشخص می‌شود؟

۱) پرسش‌نامه ۲) آزمون ۳) مصاحبه ۴) مشاهده

۱۳۵- پیچیدگی پژوهش‌های مربوط به انسان و رعایت مسائل اخلاقی چه چیزی را سبب می‌شود؟

۱) نتوانیم مفاهیم را به صورت عملیاتی تعریف کنیم. ۲) امکان اندازه‌گیری متغیرها را نداشته باشیم.

۳) رسیدن به یافته‌های یکسان را دشوار می‌کند. ۴) امکان استفاده از تجربه و مشاهده را از بین می‌برد.

AzmoonFree.ir

تاریخ آزمون

جمعه ۱۴۰۳/۰۵/۰۵

پاسخنامه آزمون دفترچه شماره (۲) دوره دوم متوسطه پایه یازدهم انسانی

نام و نام خانوادگی:	شماره داوطلبی:
تعداد سؤال: ۱۳۵	مدت پاسخگویی: ۱۴۰ دقیقه

عناوین مواد امتحانی آزمون گروه آزمایشی علوم انسانی، تعداد سؤالات و مدت پاسخگویی

ردیف	گروه آزمایشی	عنوان مواد امتحانی	تعداد سؤال	نوع سؤال	شماره سؤال از	شماره سؤال تا	مدت پاسخگویی
۱	ریاضی و آمار	ریاضی و آمار ۱	۲۰	اجباری	۱	۲۰	۳۵ دقیقه
		ریاضی و آمار ۲	۱۰	اختیاری	۲۱	۳۰	
۲	زبان عربی	عربی زبان قرآن ۱	۱۵	اجباری	۳۱	۴۵	۲۵ دقیقه
		عربی زبان قرآن ۲	۱۰	اختیاری	۴۶	۵۵	
۳		اقتصاد	۱۵	اجباری	۵۶	۷۰	۱۵ دقیقه
۴	علوم و فنون ادبی	علوم و فنون ادبی ۱	۱۰	اجباری	۷۱	۸۰	۲۰ دقیقه
		علوم و فنون ادبی ۲	۱۰	اختیاری	۸۱	۹۰	
۵		منطق	۱۵	اجباری	۹۱	۱۰۵	۱۵ دقیقه
۶		فلسفه ۱	۱۵	اختیاری	۱۰۶	۱۲۰	۱۵ دقیقه
۷		روان‌شناسی	۱۵	اختیاری	۱۲۱	۱۳۵	۱۵ دقیقه

AzmoonFree.ir

AzmoonFree.ir

پاسخ‌نامه

۲ اولاً چون معادله درجه اول است، پس ضریب x^2 برابر با صفر است:

$m-1=0 \Rightarrow m=1 \Rightarrow$ معادله: $(2n-1)x=3-x$

به علاوه جواب معادله در معادله صدق می‌کند:

$$(2n-1)(\tfrac{1}{2})=3-\tfrac{1}{2} \Rightarrow \tfrac{2n-1}{2}=\tfrac{5}{2} \xrightarrow{\times 2} 2n-1=5$$

$$\Rightarrow 2n=5+1 \Rightarrow 2n=6 \Rightarrow n=\tfrac{6}{2}=3$$

$$n+m=3+1=4$$

۳ مدرسان $= 28+10+12+15+1+29x$

م د ر س ا ن

۴ ابتدا به کمک قضیهٔ فیثاغورس مقدار x را می‌یابیم:

$$(5x-2)^2=(3x-4)^2+(4x)^2$$

$$\xrightarrow{\text{اتحاد مربع دوجمله‌ای}} (5x)^2+2^2-2(5x)(2)$$

$$=(3x)^2+4^2-2(3x)(4)+16x^2$$

$$\Rightarrow 25x^2+4-20x=9x^2+16-24x+16x^2$$

$$\Rightarrow 25x^2-20x+4=25x^2-24x+16$$

جمله‌های معلوم یک طرف، مجهول‌ها هم یک طرف قرار می‌گیرند:

$$\Rightarrow \cancel{25x^2}-20x-\cancel{25x^2}+24x=16-4$$

$\Rightarrow 4x=12 \Rightarrow x=3 \Rightarrow$ اضلاع مثلث: ۵ , ۱۲ , ۱۳

$\Rightarrow$ مساحت مثلث $S=\frac{5\times 12}{2}=\frac{60}{2}=30$

۳ اگر قیمت خرید کالا را x در نظر بگیریم، داریم:

قیمت فروش $=x+\frac{20}{100}x=x+0/2x=1/2x$

وقتی با ۶۰ درصد تخفیف بفروشد، یعنی باید ۴۰ درصد بها را پرداخت کرد:

قیمت پس از تخفیف $=\frac{40}{100}\times(1/2)x=(0/4)\times(1/2)x$

$$\Rightarrow 0/4\times 1/2x=96 \Rightarrow 0/48x=96$$

$\Rightarrow x=\frac{96}{0/48}=\frac{9600}{48}=200$ قیمت خرید(هزار تومان)

۱ وزن گوی سبز ← x

وزن گوی قرمز ← y

وزن گوی آبی ← z

بنابراین داریم:

$$\begin{cases} 3z=y-100 \Rightarrow y=100+3z & (1) \\ x=y+2z \end{cases}$$

$$\Rightarrow x=100+3z+2z=100+5z \quad (2)$$

از طرفی داریم:

$x+2y+4z=1500$ گرم

$$\xrightarrow{(1),(2)} (100+5z)+2(100+3z)+4z=1500$$

$$\Rightarrow 100+5z+200+6z+4z=1500$$

$$\Rightarrow 300+15z=1500 \Rightarrow 15z=1200 \Rightarrow z=\frac{1200}{15}=\frac{400}{5}=80$$

۱ دو ریشه را m و −m در نظر می‌گیریم، داریم:

روش اول:

$$\begin{cases} am^2+bm+c=0 \\ am^2-bm+c=0 \end{cases}$$

$$\xrightarrow[\text{کم می‌کنیم}]{\text{دو رابطه را از هم}} \cancel{am^2}+bm+\cancel{c}-\cancel{am^2}+bm-\cancel{c}=0$$

$$\Rightarrow 2bm=0 \xrightarrow{m\neq 0} b=0$$

روش دوم: با داشتن ریشه‌های m و −m داریم:

$$ax^2+bx+c=a(x-m)(x+m)$$

$$=a(x^2-m^2)=ax^2-am^2 \Rightarrow \begin{cases} b=0 \\ c=-am^2 \end{cases}$$

۲ روش اول:

$$(x-1)^2-6=x-1 \Rightarrow (x-1)^2-(x-1)-6=0$$

$$\xrightarrow{x-1=t} t^2-t-6=0 \Rightarrow (t-3)(t+2)=0$$

$$\Rightarrow \begin{cases} t=3 \\ t=-2 \end{cases} \Rightarrow \begin{cases} x-1=3 \Rightarrow x_1=4 \\ x-1=-2 \Rightarrow x_2=-1 \end{cases} \xrightarrow{\text{مجموع}} 4+(-1)=3$$

روش دوم:

$$\underbrace{(x-1)^2}_{\text{اتحاد مربع دوجمله‌ای}}-6=x-1 \Rightarrow x^2-2x+1-6-x+1=0$$

$$\Rightarrow x^2-3x-4=0 \Rightarrow (x+1)(x-4)=0$$

$$\Rightarrow \begin{cases} x=-1 \\ x=4 \end{cases} \xrightarrow{+} 4+(-1)=3$$

۴

$$2x^2+6x+1=0 \Rightarrow 2x^2+6x=-1$$

$$\xrightarrow{\div 2} x^2+3x=-\frac{1}{2}$$

$$\xrightarrow[(\frac{+3}{2})^2=\frac{9}{4}]{+(\text{مجذور نصف ضریب } x)} x^2+3x+\frac{9}{4}=-\frac{1}{2}+\frac{9}{4}$$

$\Rightarrow (x+\frac{3}{2})^2=\frac{7}{4} \Rightarrow$ از $\frac{7}{4}$ جذر می‌گیریم.

۴ جواب معادله در معادله صدق می‌کند:

$$2(1+x)+a(x-1)=14 \xrightarrow{x=3} 2(1+3)+a(3-1)=14$$

$$\Rightarrow 8+2a=14 \Rightarrow 2a=14-8 \Rightarrow 2a=6 \Rightarrow a=3$$

$$a^2x-1=a+\frac{1}{2}x \xrightarrow{a=3} 9x-1=3+\frac{1}{2}x$$

$$\Rightarrow 9x-\frac{1}{2}x=3+1 \Rightarrow \frac{17}{2}x=4 \Rightarrow x=\frac{4}{\frac{17}{2}}=\frac{8}{17}$$

۴ جواب معادله در معادله صدق می‌کند:

$$3x^2+3ax+a^2=3 \xrightarrow{x=-2} 3(-2)^2+3a(-2)+a^2-3=0$$

$$\Rightarrow 12-6a+a^2-3=0 \Rightarrow a^2-6a+9=0 \Rightarrow (a-3)^2=0 \Rightarrow a=3$$

با جای‌گذاری $a=3$ در معادلهٔ داده‌شده داریم:

$$3x^2+9x+9-3=0 \xrightarrow{\div 3} x^2+3x+2=0$$

$$\xrightarrow{a+c=b} \begin{cases} x=-1: \text{ریشهٔ دیگر} \\ x=-2 \end{cases}$$

AzmoonFree.ir

AzmoonFree.ir

۳

$$(x+2)^2-2\sqrt{3}(x+2)=6 \xrightarrow{x+2=t} t^2-2\sqrt{3}t-6=0$$

$$\Delta=b^2-4ac=(-2\sqrt{3})^2-4(1)(-6)=12+24=36$$

$$\Rightarrow t=\frac{-b\pm\sqrt{\Delta}}{2a}=\frac{2\sqrt{3}\pm\sqrt{36}}{2}=\frac{2\sqrt{3}\pm6}{2}=\sqrt{3}\pm3$$

$$\Rightarrow \begin{cases} x+2=\sqrt{3}+3 \Rightarrow x=\sqrt{3}+1 & \text{بزرگ‌ترین جواب:} \\ x+2=\sqrt{3}-3 \Rightarrow x=\sqrt{3}-5 \end{cases}$$

۲

مساحت مستطیل $\times\frac{1}{4}=$ مساحت مثلث

$$\Rightarrow \frac{1}{2}x(x+1)=\frac{1}{4}\times \underset{\text{طول}}{2x}\times \underset{\text{عرض}}{(2x-2)}$$

$$\Rightarrow x(x+1)=\frac{2}{4}\times 2x(2x-2)$$

$$\Rightarrow x(x+1)-x(2x-2)=0$$

$$\Rightarrow x(x+1-2x+2)=0 \Rightarrow \begin{cases} x=0 & (\text{غ ق ق}) \\ -x+3=0 \Rightarrow x=3 \end{cases}$$

$$\Rightarrow \text{مساحت مثلث}=\frac{1}{2}\times3\times4=6 \Rightarrow \text{مساحت مستطیل}=4\times6=24$$

$$\Rightarrow \text{مساحت پنج‌ضلعی}=24-6=18$$

۲

$$\text{سود}: P(x)=R(x)-C(x)=16x-\frac{x^2}{4}-6(6+x)$$

$$\Rightarrow P(x)=16x-\frac{x^2}{4}-36-6x$$

$$\Rightarrow P(x)=-\frac{x^2}{4}+10x-36$$

برای یافتن نقطه سر به سر باید معادلهٔ $P(x)=0$ را حل کنیم:

$$P(x)=0 \Rightarrow -\frac{x^2}{4}+10x-36=0$$

$$\Delta=(10)^2-4(-\frac{1}{4})(-36)=100-36=64$$

$$\Rightarrow x=\frac{-10\pm\sqrt{64}}{2(-\frac{1}{4})}=\frac{-10\pm8}{-\frac{1}{2}}=-2(-10\pm8)=20\pm16$$

$$\Rightarrow \begin{cases} x=4 \\ x=36 \end{cases}$$

اولین جایی که سود برابر صفر می‌شود برابر با $x=4$ است.

۴

$$x^2=t \Rightarrow t^2-\sqrt{3}t-\frac{1}{2}=0 \xrightarrow{\times2} 2t^2-2\sqrt{3}t-1=0$$

$$\Delta=(2\sqrt{3})^2-4(2)(-1)=12+8=20$$

$$t=\frac{2\sqrt{3}\pm\sqrt{20}}{2(2)}=\frac{2\sqrt{3}\pm2\sqrt{5}}{4} \xrightarrow{t=x^2} \begin{cases} x^2=\frac{\sqrt{3}+\sqrt{5}}{2} \\ x^2=\frac{\sqrt{3}-\sqrt{5}}{2}<0 \quad \text{غ ق ق} \end{cases}$$

پس جواب‌های معادله $\sqrt{\frac{\sqrt{3}+\sqrt{5}}{2}}$ و $-\sqrt{\frac{\sqrt{3}+\sqrt{5}}{2}}$ است بنابراین حاصل‌ضرب آن‌ها برابر با $-\frac{\sqrt{3}+\sqrt{5}}{2}$ می‌باشد.

۱

$$\frac{\frac{1}{2}x-1}{x^2-x}+\frac{x}{x^2-1}=\frac{1}{x}$$

$$\Rightarrow \frac{(\frac{1}{2}x-1)(x+1)+x(x)}{\cancel{x}(x-1)(x+1)}=\frac{1}{\cancel{x}}$$

$$\xrightarrow[x\neq\pm1]{x\neq0} (\frac{1}{2}x-1)(x+1)+x^2=(x-1)(x+1)$$

$$\Rightarrow \frac{1}{2}x^2+\frac{1}{2}x-x-1+x^2=x^2-1$$

$$\Rightarrow \frac{1}{2}x^2-\frac{1}{2}x=0 \Rightarrow \frac{1}{2}x(x-1)=0 \Rightarrow \begin{cases} x=0 & (\text{غ ق ق}) \\ x=1 & (\text{غ ق ق}) \end{cases}$$

بنابراین معادله جواب ندارد، چون هر دو جواب به دست آمده مخرج‌ها را صفر می‌کنند.

۲

شیر A استخر را در x ساعت و شیر B در $x+9$ ساعت و هر دو باهم در ۲۰ ساعت پر می‌کنند. پس در یک ساعت شیر A، $\frac{1}{x}$، شیر B، $\frac{1}{x+9}$ و هر دو $\frac{1}{20}$ استخر را پر می‌کنند و داریم:

$$\frac{1}{x}+\frac{1}{x+9}=\frac{1}{20} \Rightarrow \frac{x+9+x}{x(x+9)}=\frac{1}{20}$$

$$\Rightarrow \frac{2x+9}{x^2+9x}=\frac{1}{20} \xrightarrow{\text{طرفین وسطین}} x^2+9x=20(2x+9)$$

$$\Rightarrow x^2+9x=40x+180 \Rightarrow x^2+9x-40x-180=0$$

$$\Rightarrow x^2-31x-180=0$$

$$\Rightarrow (x+5)(x-36)=0 \Rightarrow \begin{cases} x=-5 & (\text{غ ق ق}) \\ x=36 \end{cases}$$

۳

ریشهٔ معادله در معادله صدق می‌کند:

$$\frac{a}{x-1}-\frac{2}{x-a}=\frac{1-a}{x+a+1} \xrightarrow{x=-2} \frac{a}{-2-1}-\frac{2}{-2-a}=\frac{1-a}{-2+a+1}$$

$$\Rightarrow \frac{a}{-3}+\frac{2}{a+2}=\frac{1-a}{a-1} \Rightarrow \frac{a}{-3}+\frac{2}{a+2}=-1$$

$$\xrightarrow{\times(-1)} \frac{a}{3}-\frac{2}{a+2}=1 \Rightarrow \frac{a(a+2)-2(3)}{3(a+2)}=1$$

$$\Rightarrow 3(a+2)=a^2+2a-6 \Rightarrow a^2+2a-6-3(a+2)=0$$

$$\Rightarrow a^2-a-12=0 \Rightarrow (a-4)(a+3)=0 \Rightarrow \begin{cases} a=4 \\ a=-3 \end{cases}$$

$$\Rightarrow 4+(-3)=1$$

۴

آن عدد را x در نظر می‌گیریم، پس داریم:

$$\frac{3}{x}-x=2x-8 \xrightarrow{\times x} 3-x^2=2x^2-8x$$

$$\Rightarrow 3x^2-8x-3=0$$

$$\Delta=(-8)^2-4(3)(-3)=64+36=100$$

$$\Rightarrow x=\frac{-(-8)\pm\sqrt{100}}{2(3)}=\frac{8\pm10}{6}=\begin{cases} \frac{18}{6}=3 \\ \frac{-2}{6}=\frac{-1}{3} \quad (\text{غ ق ق}) \end{cases}$$

AzmoonFree.ir

AzmoonFree.ir

۴

$$\frac{a}{b}=\frac{۲}{۳}\Rightarrow a=\frac{۲}{۳}b$$

از طرفی داریم:

$$\frac{a+۳}{b+۳}=\frac{۲}{۳}+\frac{۱}{۲}\xrightarrow{(*)}\frac{\frac{۲}{۳}b+۳}{b+۳}=\frac{۷}{۶}$$

$$\xrightarrow{\text{طرفین وسطین}}۷(b+۳)=۶(\frac{۲}{۳}b+۲)\Rightarrow ۷b+۲۱=۴b+۱۸$$

$$\Rightarrow ۷b-۴b=۱۸-۲۱\Rightarrow ۳b=-۳\Rightarrow b=-۱$$

$$\xrightarrow{a=\frac{۲}{۳}b}a=-\frac{۲}{۳}$$

بنابراین:

$$a+b=-\frac{۲}{۳}-۱=-\frac{۵}{۳}$$

۳

وزن رنگ خالص اول $=\frac{۴۰}{۱۰۰}\times ۱۰=۴$ کیلوگرم

وزن رنگ خالص دوم $=\frac{۶۰}{۱۰۰}\times ۵=\frac{۳۰۰}{۱۰۰}=۳$ کیلوگرم

پس از مخلوط کردن دو رنگ، $۳+۴=۷$ کیلوگرم رنگ خالص داریم. حال اگر x کیلوگرم حلال اضافه کنیم، داریم:

$$\frac{\text{رنگ}\ ۷}{\text{محلول}\ ۱۵+x}=\frac{۲۰}{۱۰۰}=\frac{۲}{۱۰}\Rightarrow ۷۰=۳۰+۲x$$

$$\Rightarrow ۲x=۴۰\Rightarrow x=۲۰\ \text{کیلوگرم}$$

۳ در منطق ریاضی به هر جملهٔ خبری که بتوانیم (در حال حاضر یا در آینده) دقیقاً یکی از دو ارزش درست یا نادرست (راست یا دروغ) را به آن نسبت بدهیم، یک گزاره گفته می‌شود.

۲ **بررسی گزینه‌ها:**

۱) سؤالی است و گزاره نیست.

۲) گزاره است.

۳) عاطفی است و گزاره نیست.

۴) امری است و گزاره نیست.

۳ تعداد کل حالت‌های ارزشی سه گزاره برابر با $۲^۳=۸$ حالت است که فقط در یکی از حالت‌ها هر سه گزاره نادرست هستند. بنابراین در ۷ حالت دیگر، حداقل یکی از گزاره‌ها دارای ارزش درست می‌باشد.

۳ می‌دانیم تعداد حالت‌های ارزشی n گزاره با رابطهٔ ۲^n محاسبه می‌شود. از آنجایی که جدول ارزشی نیما ۱۶ حالت دارد، نتیجه می‌گیریم که نیما ۴ گزاره را بررسی می‌کند. زیرا $۲^۴=۱۶$.

در سؤال گفته شده که تعداد حالت‌های جدول ارزشی احمد ۸ برابر تعداد حالت‌های جدول ارزشی نیما است و با فرض این‌که احمد n گزاره را بررسی می‌کند داریم:

$$\frac{۲^n}{۱۶}=۸\Rightarrow ۲^n=۱۲۸=۲^۷\Rightarrow n=۷$$

نکته: در تساوی اعداد تواندار اگر پایه‌ها برابر باشند، توان‌ها نیز برابر هستند.

۲ q نادرست است، پس ترکیب فصلی $q\vee r$ با r هم‌ارزش است، بنابراین:

$$\sim(q\vee r)\equiv\sim r$$

p درست است، پس ترکیب عطفی $p\wedge\sim r$ با $\sim r$ هم ارزش است.

$$p\wedge(\underbrace{\sim(\underset{F}{q}\vee r)}_{\sim r})\equiv\underset{T}{p}\wedge\sim r\equiv\sim r$$

۴ **بررسی گزینه‌ها:**

۱) درست است. ۵ گزاره دارای $۲^۵=۳۲$ حالت ارزشی و ۳ گزاره دارای $۲^۳=۸$ حالت ارزشی می‌باشند که اختلاف آن‌ها ۲۴ واحد است.

۲) درست است.

۳) درست است.

۴) نادرست است. در ترکیب فصلی دو گزاره اگر حداقل یکی از دو گزاره ارزش درست داشته باشند، ارزش ترکیب فصلی درست است.

۲ نقیض نقیض یک گزاره با خود گزاره هم‌ارزش است. گزارهٔ «چنین نیست که $\sqrt{۳}$ عددی گنگ نیست» یعنی « $\sqrt{۳}$ عددی گنگ است» و نقیض آن به صورت « $\sqrt{۳}$ عددی گنگ نیست» بیان می‌شود.

۲ اگر نقیض گزارهٔ «a مثبت است» را به صورت «a منفی است» تعبیر کنیم این دو گزاره نقیض هم نیستند، زیرا وقتی a مثبت نباشد، یا منفی است یا صفر است. در صورتی که «a منفی است» شامل صفر نمی‌شود.

۱ جدول ارزشی ترکیب مورد نظر را رسم می‌کنیم:

p	q	~p	~q	p∨~q	~p∨q	(p∨~q)∧(~p∨q)
T	T	F	F	T	T	T
T	F	F	T	T	F	F
F	T	T	F	F	T	F
F	F	T	T	T	T	T

با توجه به جدول بالا تنها گزینهٔ (۱) صحیح است.

۴ $(x+۱)(x-۳۲)=۰\Rightarrow x=-۱$ غ‌ق‌ق , $x=۳۲$ ق‌ق

تعداد سطرها نمی‌تواند منفی باشد.

$$۲^n=۳۲\Rightarrow ۲^n=۲^۵\Rightarrow n=۵$$

AzmoonFree.ir

AzmoonFree.ir

زبان عربی (اختصاصی)

■■ گزینه صحیح را در ترجمه یا مفهوم یا واژگان مشخص کن (۳۹ ـ ۳۱):

۳۱ ۳ کانَ: بود؛ فعل ماضی است. [رد گزینه‌های (۲) و (۴)]

اغبرار الأرض: تیره‌رنگی (غبارآلودگی) زمین [رد گزینهٔ (۲)]

کثیراً جدّاً: بسیار زیاد [رد سایر گزینه‌ها]

صَیِّرْ: گردانید؛ فعل ماضی است. [رد گزینه‌های (۲) و (۴)]

خضرة: سرسبز [رد گزینه‌های (۱) و (۲)]

المطر: باران [رد گزینهٔ (۱)]

نکته: «جدّاً» در فارسی یعنی «واقعاً»، در حالی‌که معادل عربی آن متفاوت است و این کلمه معادل درستی برای «جدّاً» در عربی نیست.

۳۲ ۲ ترجمهٔ کلمات مهم: کانت ... تُنعقد ...: برگزار می‌شد

کانت ... یطفی: خاموش می‌کردند؛ ترکیب «کان + فعل مضارع» به صورت «ماضی استمراری» ترجمه می‌شود. [رد گزینه‌های (۱) و (۴)]

کرة المنضدة: تنیس روی میز [رد گزینه‌های (۱) و (۳)]

هذه القاعة: این سالن [رد گزینه‌های (۳) و (۴)]

ستّة: شش [رد گزینه‌های (۳) و (۴)]

أربع: چهار [رد گزینهٔ (۳)]

لاعبان اثنان: دو بازیکن؛ در عربی اعداد «یک» و «دو» پس از معدودشان می‌آیند. [رد گزینه‌های (۳) و (۴)]

المصابیح: چراغ‌ها؛ جمع است. [رد گزینه‌های (۱) و (۴)]

المکیّف: کولر [رد گزینهٔ (۱)]

۳۳ ۱ ترجمهٔ کلمات مهم: عندما: هنگامی، زمانی که، وقتی که [رد گزینهٔ (۴)]

کنتُ أقربُ مِن: نزدیک می‌شدم؛ ترکیب «کان + فعل مضارع» معادل ماضی استمراری در فارسی است. [رد سایر گزینه‌ها]

السادسة: ششم [رد گزینهٔ (۳)]

بغتةً: ناگهان [رد گزینه‌های (۲) و (۴)]

سمعتُ: شنیدم؛ فعل ماضی است. [رد گزینهٔ (۴)]

مکیّف الهواء: کولر [رد گزینهٔ (۲)]

منها: از آن [رد گزینهٔ (۳)]

۳۴ ۲ ترجمهٔ کلمات مهم: ما سَمَحَ: اجازه نداد؛ فعل ماضی منفی است. [رد گزینهٔ (۳)]

خمسة: پنج [رد گزینه‌های (۳) و (۴)]

طلّاب: دانش‌آموز؛ بدون ضمیر است. [رد گزینهٔ (۱)]

الصفّ: کلاس؛ بدون ضمیر است. [رد گزینهٔ (۳)]

الحصّة الأولی: زنگ اول (نخست) درسی [رد گزینهٔ (۳)]

لا یعملون: انجام نمی‌دهند؛ فعل مضارع منفی است. [رد گزینه‌های (۱) و (۴)]

واجباتهم الدّراسیّة: تکالیف درسی‌شان / درسی خود؛ ضمیر «هم» باید ترجمه شود. [رد گزینه‌های (۱) و (۴)]

۳۵ ۱ ترجمهٔ گزینه‌ها:

۱) پارهٔ آتش ۲) برادران

۳) شاخه‌ها ۴) سختی‌ها

۳۶ ۳ کان ... ینتظر (ماضی استمراری): انتظار می‌کشید

ترجمهٔ عبارت: «رئیس کارخانهٔ چوب انتظار می‌کشید که کارخانه از کارگران خالی شود.»

۳۷ ۴ ترجمه و بررسی گزینه‌ها:

۱) ترجمه: پیراهن زنانه: از لباس‌های زنانه که دارای رنگ‌های مختلف است! (✓)

۲) ترجمه: ابر: بخاری فشرده در آسمان است که از آن باران نازل می‌شود! (✓)

۳) ترجمه: فعّالیت: کاری با حرکت و سرعت است! (✓)

۴) ترجمه: زنگ: ساعت‌های کار کارمندان و کارگران است! (این توضیح مناسب واژهٔ «الدّوام» است.) (✗)

۳۸ ۱ بررسی گزینه‌ها:

۱) خانه ۲) درخت در پیاده‌رو

۳) کتابخانه ۴) درمانگاه

دقت کلید: گزینه‌های (۲)، (۳) و (۴) جزء تأسیسات عمومی هستند ولی گزینهٔ (۱) از اموال شخصی است.

۳۹ ۱ ترجمهٔ عبارت سؤال: «و برای من یادیِ نیکو در آیندگان قرار بده.»

مفهوم: «نام و یاد نیک، بهترین چیزی است که می‌تواند از انسان به یادگار بماند.»؛ این مفهوم به گزینهٔ (۱) نزدیک است.

■■ گزینه مناسب را در پاسخ به سؤالات زیر مشخص کن (۴۵ ـ ۴۰):

۴۰ ۱ «طفلان» مثنّی مذکّر است، بنابراین فعل نهی مناسب آن، «لا تقربا» می‌باشد.

۴۱ ۱ ترجمهٔ عبارت سؤال: گزینهٔ صحیح در ذکر صیغه‌های افعال را مشخص کن:

بررسی سایر گزینه‌ها:

۲) مفرد مذکر مخاطب ۳) مثنای مؤنث غائب

۴) مفرد مؤنث مخاطب

۴۲ ۴ ترجمهٔ عبارت سؤال: «..... ضرب‌در ..... مساوی است با ..... ا»

بررسی گزینه‌ها:

۱) هجده / چهار / هفتاد و یک ۷۲=۷۱≠۴×۱۸

۲) شانزده / شش / هشتاد و شش ۹۶=۸۶≠۶×۱۶

۳) چهار / نوزده / هفتاد و چهار ۷۶=۷۴≠۱۹×۴

۴) سیزده / هفت / نود و یک ۹۱=۷×۱۳

۴۳ ۳ آیاتٍ ← آیةً؛ معدود اعداد ۱۱ تا ۹۹ به صورت مفرد و منصوب می‌آید.

AzmoonFree.ir

AzmoonFree.ir

۴۴ (۳) «لا تَنزلانِ» فعل مضارع در صیغه‌های «مثنّی مؤنّث غایب» (ضمیر «هُما»)، «مثنّی مذکّر مخاطب» (ضمیر «أنتما») و «مثنّی مؤنّث مخاطب» (ضمیر «أنتما») است. [رد گزینه‌های (۱) و (۴)] و «إرکَبا» فعل امر در صیغه‌های «مثنّی مذکّر مخاطب» (ضمیر «أنتما») و «مثنّی مؤنّث مخاطب» (ضمیر «أنتما») است. [رد سایر گزینه‌ها]

۴۵ (۲) ترجمهٔ گزینه‌ها:

۱) یک ربع به هفت. ۲) هفت و ربع.

۳) نُه و ربع. ۴) هفت و نیم.

■■ مناسب‌ترین گزینه را در جواب برای ترجمه مشخص کن (۵۰ ـ ۴۶):

۴۶ (۴) ترجمهٔ کلمات مهم: بُنَيَّ: پسرکم / أَقِمْ: برپای دار / إنَّهُ: بازدار

بررسی سایر گزینه‌ها:

۱) نمازت (← نماز)، دوری نما (← نهی کن)، زاید بودن «دلبند»

۲) فرزند من (← پسرکم)، بخوان (← برپای دار)، دور شو (← نهی کن)

۳) پسر من (← پسرکم)، انجام بده (← دستور بده، امر کن)

۴۷ (۳) ترجمهٔ کلمات مهم: کنتُ نَصَحتُ: نصیحت کرده بودم / الاقتراب: نزدیک شدن / الأفاضل: شایستگان / الأراذل: فرومایگان

اشتباهات بارز سایر گزینه‌ها:

۱) نصیحت می‌کردم (← نصیحت کرده بودم؛ «کان + ماضی: ماضی بعید»)، نزدیک و دور شوند (← نزدیک شدن و دور شدن؛ «الاقتراب، الابتعاد» اسم هستند)

۲) نصیحت من ... بود (← نصیحت کرده بودم)، انسان‌های با فضیلت (← شایستگان)، انسان‌های رذل (← فرومایگان)

۴) کارهای شایسته (← شایستگان)، کارهای ناپسند (← فرومایگان)

۴۸ (۱) ترجمهٔ عبارت سؤال: «قیمت‌ها براساس ..... فرق دارند، بعد از ..... به من صد و سی هزار تومان بده.»

ترجمهٔ گزینه‌ها:

۱) جنس‌ها ـ تخفیف

۲) کمک‌ها ـ تخفیف

۳) خاطرات (بازنگری) ـ تخفیف

۴) دوره‌ها ـ تخفیف

۴۹ (۱) ... محبوب خداوند نیست (← ... خداوند دوست نمی‌دارد)

۵۰ (۳) بررسی سایر گزینه‌ها:

۱) إذ (← إذن)، مصرف المیاه (← استهلاك الماء)

۲) لأنّکما (← إذن)، تقتصدان (← اقتصِدا)، المیاه (← الماء)

۴) ثمّ (← إذن)، اقتصَدوا (← اقتصِدوا؛ فعل امر می‌خواهیم)

■■ گزینهٔ مناسب را در پاسخ به سؤالات زیر مشخص کن (۵۵ ـ ۵۱):

۵۱ (۴) بررسی و ترجمهٔ گزینه‌ها:

۱) با توجّه به معنا و سیاق عبارت پیداست که «أنفق» فعل ماضی مفرد مذکّر غایب از باب «إفعال» است.

ترجمه: «او ثروت زیادی دارد که قسمتی از آن را در راه خداوند انفاق کرده است.»

۲) از سیاق و ترجمهٔ عبارت پیداست که «أخبر» اسم تفضیل نیست. در منطقی‌ترین حالت می‌توانیم آن را فعل امر مفرد مذکّر مخاطب از باب «إفعال» حساب کنیم.

ترجمه: «دربارهٔ آن‌چه امروز در مدرسه رخ داد، به خانواده‌ات خبر بده.»

۳) با توجّه به ترجمه و سیاق عبارت مشخّص است که «ألبس» فعل متکلّم وحده و ثلاثی مجرّد است.

ترجمه: «هنگام نزدیک شدن عید، لباس‌های زیبایم را می‌پوشم.»

۴) با توجّه به ترجمه و دقّت در سیاق عبارت، متوجّه می‌شویم که «أشهر» اسم تفضیل است.

ترجمه: «نویسنده‌های بسیاری در شهر ما وجود دارند که مشهورترینشان استادمان است.»

۵۲ (۳) ترجمهٔ عبارت سؤال: « دوستم ..... ».

بررسی گزینه‌ها:

۱) «از بهترین دانش‌آموزان در مدرسه است.»

مقایسه کرده و از اسم تفضیل مذکّر هم استفاده شده است.

۲) «بهترین دانش‌آموزان از نظر اخلاقی در کلاس است.»

مقایسه صورت گرفته و به درستی از اسم تفضیل مذکّر استفاده شده است.

۳) چون موصوف «تلمیذ» مذکّر است، صفتش هم باید به صفت مذکّر بیاید ← أفضَل

۴) «دربارهٔ سؤال‌ها، پاسخ‌هایی بهتر دارد.»

«إجابات» جمع غیر انسان است و صفتش هم به درستی به صورت مفرد مؤنّث آمده است.

۵۳ (۱) ترجمه و بررسی گزینه‌ها:

۱) ترجمه: به سوی بهترین کار بشتاب. (۱)

۲) ترجمه: بهترین کارها میانه‌ترین آن‌هاست. (۲ تا)

۳) ترجمه: هر گاه فرومایگان (افراد پست‌تر) به حکومت برسند، شایستگان (افراد برتر) هلاک می‌شوند. (۲ تا)

۴) ترجمه: داناترین مردم کسی است که بیشتر می‌گوید نمی‌دانم. (۲ تا)

۵۴ (۲) بررسی و ترجمهٔ گزینه‌ها:

۱) ترجمه: «از بدترین کارها دوری کنید و آن دروغ است.»، «شرّ» اسم تفضیل است.

۲) «أُحِبُّ: دوست دارم» فعل مضارع متکلّم وحده از باب «إفعال» و «أصیرُ: می‌شوم» فعل مضارع متکلّم وحده و ثلاثی مجرّد است.

۳) «أحسَن: بهترین، نیکوترین» اسم تفضیل به شمار می‌آید.

۴) «أقوَم: استوارتر» اسم تفضیل است.

۵۵ (۴) با توجّه به معنا می‌توانیم اسم تفضیل بودن یا نبودن «خیر و شرّ» را تشخیص دهیم.

ترجمهٔ گزینه‌ها:

۱) خداوندا، شرّ (و بدی) ستمگران را از ما برطرف کن!

۲) هرکس بدی را بکارد، خوبی درو نمی‌کند!

۳) از همنشینی با نادانان اجتناب کنید، تا از شرّ و بدی ایشان در امان باشید!

۴) بدترین مردم کسی است که هیچ دینی ندارد و به امانت اعتقادی ندارد!

AzmoonFree.ir

AzmoonFree.ir

اقتصاد

۵۶ (۲) در ایران سالیانه بیش از صد هزار شرکت ثبت می‌شود.

۵۷ (۱) کارآفرین سازمان‌دهنده، کارآفرینی است که منابع را به شکل کارایی مدیریت و هماهنگ می‌کند.

بررسی سایر گزینه‌ها:

۲) یادگیرندگی ۳) خوش‌بینی

۴) تیزبین / نوآور

۵۸ (۴) **بررسی سایر گزینه‌ها:**

۱) قیمت کالاها نباید خیلی زیاد کاهش یابد، چرا که دیگر فروش کالا سودی نخواهد داشت.

۲) با اخراج بیشتر نیروها، تولید کالاها کاهش می‌یابد و تأثیر زیادی ندارد، بلکه باید نیروهای اضافی را تعدیل کرد.

۳) افزایش قیمت کالاها باعث کاهش مقدار تقاضا می‌شود و فروش کاهش می‌یابد. در نتیجه درآمد هم کاهش خواهد یافت.

۵۹ (۴) **بررسی عبارت‌های نادرست:**

الف) کارآفرین تیزبین، صحیح است نه ریزبین.

ب) اگر هزینه‌ها بیشتر از درآمد باشد، ضرر و اگر کم‌تر از آن باشد، سود کرده‌ایم.

۶۰ (۲) برای محاسبهٔ سود یا زیان ابتدا باید درآمد را محاسبه کرد:

تعداد کالا × قیمت هر کالا = درآمد

= ۹۶۰,۰۰۰ × ۲۸۰۰ = ۲,۶۸۸,۰۰۰,۰۰۰

در مرحلهٔ بعد باید هزینه‌ها را محاسبه کرد و در نهایت مجموع آن‌ها را به دست آورد:

دستمزد سالیانهٔ کارگران = ۲,۴۰۰,۰۰۰ × ۱۸ (تعداد کارگران) × ۱۲ (ماه) = ۵۱۸,۴۰۰,۰۰۰

هزینهٔ سالیانهٔ شرکت = ۹,۰۰۰,۰۰۰ × ۱۲ (ماه) = ۱۰۸,۰۰۰,۰۰۰

اجارهٔ سالیانهٔ دستگاه‌های تولیدی = ۵,۲۰۰,۰۰۰ × ۱۲ (ماه) = ۶۲,۴۰۰,۰۰۰

مجموع هزینه‌های سالیانه = ۵۱۸,۴۰۰,۰۰۰ + ۱۰۸,۰۰۰,۰۰۰

+ ۶۲,۴۰۰,۰۰۰ + ۱۶۴,۰۰۰,۰۰۰ = ۸۵۲,۸۰۰,۰۰۰

در نهایت با استفاده از فرمول به سود یا زیان می‌رسیم:

سود / زیان = درآمد − هزینه‌ها

= ۲,۶۸۸,۰۰۰,۰۰۰ − ۸۵۲,۸۰۰,۰۰۰ = ۱,۸۳۵,۲۰۰,۰۰۰

پاسخ مثبت است پس شرکت سود کرده است.

۶۱ (۲) الف) در کسب و کار شخصی، تعداد کارکنان مهم نیست، بلکه صاحبان کسب و کار مهم است، هم‌چنین اگر کسب و کار شخصی باشد، نیازی به پاسخگویی به سایر افراد نیست.

ب) در شرکت تعاونی، هدف تأمین نیازمندی‌های اعضا است.

۶۲ (۳) **بررسی عبارت‌های نادرست:**

الف) از طریق کاهش هزینه‌ها می‌توان سود را افزایش داد یا ضرر را کم کرد.

دقت کلید: درآمد از طریق افزایش کالاهای فروش‌رفته یا افزایش قیمت، بیشتر می‌شود.

ج) کسب و کار تا زمانی که تحت مالکیت یک نفر باشد، شخصی محسوب می‌شود، حال هر چند کارمند که می‌خواهد داشته باشد.

۶۳ (۱) هزینه‌های راه‌اندازی بالاتر از معایب و امکان رقابت بالاتر از مزایای کسب و کار شرکت سهامی است.

۶۴ (۱) در تعاونی اعضا مالک نیستند اما در شرکت سرمایه‌گذاران مالک هستند. تعاونی‌ها و شرکت‌ها کم و بیش مثل هم راه‌اندازی می‌شوند و سود پرداختی به اندازهٔ میزان سرمایه‌گذاری است.

۶۵ (۱) الف) شرکت‌ها هویت قانونی دارند؛ به این معنی که قانون با یک شرکت مشابه با یک فرد و یا انسان رفتار می‌کند.

ب) نقش کارآفرین یکی از این دو چیز است:

۱ـ عرضهٔ محصولات جدید

۲ـ کشف راه‌های نوین برای تولید و افزایش آن

۶۶ (۳) منافع از دست دادهٔ بهترین گزینه بابت انتخاب گزینهٔ اول برابر با هزینهٔ فرصت انتخاب ما است. در این‌جا فرد خرید خانه را انتخاب کرده و اگر خانه را نمی‌خرید، پول خود را در فعالیت تولیدی (گزینهٔ دوم) سرمایه‌گذاری می‌کرده؛ بنابراین منافع این گزینهٔ دوم (۸۰ میلیون) را از دست داده است.

۶۷ (۱) گاهی افراد به وضعیت فعلی خود می‌چسبند و از بررسی گزینه‌های جدید پرهیز می‌کنند.

بررسی سایر گزینه‌ها:

۲) اعتماد به نفس بیش از حد یا خودرأی بودن مثل خوش‌بینی بیش از حد به آینده

۳) اثرگذاری حقه‌های فروشندگان بر تصمیم‌گیری‌ها مثل تخفیف

۴) توجه به هزینه‌های هدررفته

۶۸ (۲) برای استفاده از یک چیز محدودیت داریم، به این معنا که نمی‌توان از آن همزمان دو استفادهٔ متفاوت کرد.

۶۹ (۲) الف) منفعت و هزینه از دید هر کس با شخص دیگر متفاوت است. این تفاوت ریشه در موقعیت افراد و ارزش‌های فرهنگی و اجتماعی آن‌ها دارد.

ب) هرگاه بخواهیم انتخاب درستی انجام بدهیم، باید مفهوم کمیابی را بشناسیم و بدانیم چگونه با در نظر گرفتن منافع و هزینه‌های هر انتخاب، تصمیم درستی بگیریم.

ج) سهام، سندی است که نشان می‌دهد صاحب آن به چه مقدار در مالکیت شرکت سهم دارد و به چه میزان در سود و زیان آن، شریک است.

د) ۲۰ سال پیش امکانات ایجاد شبکه‌های اجتماعی بود اما عدم وجود فردی که بتواند از این امکانات در جای درست استفاده کند (یا همان کارآفرین) مانع شکل‌گیری آن‌ها شد.

۷۰ (۳) با مصرف بیشتر از یک کالا ناچاریم از مصرف کالای دیگر بکاهیم. از طرف دیگر هزینهٔ فرصت هر انتخاب، منافع انتخاب دیگر است که آن را از دست داده‌ایم. بنابراین با حرکت از نقطهٔ A به B از مصرف موز کاسته (هزینهٔ فرصت) و به مصرف انبه افزوده می‌شود.

مصرف موز در نقطهٔ A = ۱۸ × ۱۸,۰۰۰ = ۳۲۴,۰۰۰

مصرف موز در نقطهٔ B = ۱۱ × ۱۸,۰۰۰ = ۱۹۸,۰۰۰

هزینهٔ فرصت = ۳۲۴,۰۰۰ − ۱۹۸,۰۰۰ = ۱۲۶,۰۰۰

AzmoonFree.ir

AzmoonFree.ir

۷۱ ۱ برای درک معنی، مصراع‌های سایر گزینه‌ها را باید به صورت پیوسته خواند.

بررسی سایر گزینه‌ها:

۲) به دلیل وجود پیوند «گر» در مصراع اوّل جملهٔ مرکّب به وجود آورده است. یعنی در پایان مصراع مکث و درنگ واقع می‌شود.

۳) کل بیت یک جمله است.

۴) مثل گزینهٔ (۲) پیوند «چو» جملهٔ مرکّب ساخته است.

۷۲ ۱ با توجه به مضمون بیت‌ها هم‌چنین استفادهٔ بسیار زیاد از مصوّت‌های بلند می‌توان گزینهٔ (۱) را انتخاب کرد.

۷۳ ۲ **بررسی سایر گزینه‌ها:**

۱) مُرده کرد

۳) نمی‌یارست ... کم انگاشت

۴) به کار آید همی

۷۴ ۲ «الهی‌نامه» اثر عطّار نیشابوری است.

۷۵ ۲ گازر: رخت‌شوی

۷۶ ۳ **بررسی سایر گزینه‌ها:**

۱) تشبیه مخاطب به نخل / تشبیه مخاطب به سرو

۲) تشبیه مخاطب به خاک

۴) تشبیه خانه به بهشت / تشبیه هم‌نشین به رضوان (نگهبان بهشت)

۷۷ ۳ **بررسی آرایهٔ کنایه در سایر گزینه‌ها:**

۱) خوشه‌چینی کنایه از: گدایی / خرمن‌سوز بودن کنایه از: انسان مال‌باخته

۲) نقش کسی از دل و جان رفتن کنایه از: بی‌مهر شدن نسبت به او

۴) بر باد رفتن کنایه از: (پای دل) نابود شدن

۷۸ ۲ گزینهٔ (۲) برخلاف وزن نشاط‌آور بیت «مفتعلن مفتعلن فاعلن» مفهومی غم‌آلود دارد.

۷۹ ۳ شاعر در این گزینه به توصیف عظمت سپاه پرداخته است.

۸۰ ۱ مفهوم مشترک بیت سؤال و گزینهٔ (۱): بلاکشی عاشق

مفهوم سایر گزینه‌ها:

۲) عاشق فقط در اندیشهٔ معشوق است.

۳) غیرت عاشقانه

۴) تأثیر جلوهٔ معشوق بر عاشق

۸۱ ۲ عبارت سؤال معرّف عبید زاکانی است.

۸۲ ۲ دولتشاه سمرقندی تذکرهٔ دولتشاه را به تشویق امیر علیشیر نوایی نوشته است. این کتاب شرح احوال بیش از صد تن از شاعران ایرانی از آغاز تا زمان مؤلّف است.

۸۳ ۳ سلمان ساوجی مثنوی «جمشید و خورشید» را به شیوهٔ داستان‌های نظامی «گنجه‌ای» سرود.

۸۴ ۳ عبارت سؤال، معرّف «عطاملک جوینی» است که با «شمس قیس رازی» در یک قرن می‌زیسته است.

۸۵ ۴ خواجه رشیدالدّین فضل‌الله همدانی، وزیر مقتدر غازان‌خان و اولجایتو بود و مهم‌ترین کتاب او **جامع‌التّواریخ** نام دارد.

۸۶ ۳ دلیل نام‌گذاری سبک «عراقی» این است که بعد از حملهٔ مغول کانون‌های فرهنگی از خراسان به عراق عجم منتقل شد.

۸۷ ۴ سعدی، سی و پنج سال گرد جهان گشت، تجربه اندوخت و «از هر خرمنی خوشه‌ای چید» و گلستان را به نثر مسجّع و بوستان را در قالب مثنوی پدید آورد؛ دو اثر ارزشمندی که به ما درس اخلاق و حکمت را می‌آموزد.

۸۸ ۲ گزینهٔ (۲) یادآور نام کتاب «**مرصادالعباد**» از نجم‌الدّین رازی معروف به نجم دایه است.

۸۹ ۲ سبک عراقی از اوایل قرن هفتم تا اوایل قرن دهم به مدّت ۳۰۰ سال، سبک غالب متون ادب فارسی بود.

۹۰ ۲ بزرگانی چون «نجم‌الدّین کُبری» و «فریدالدّین عطّار نیشابوری» در یورش ویرانگر مغول، کشته شدند. «کمال‌الدّین اسماعیل» نیز در سال ۶۳۵ هـ. ق. به دست مغولان در اصفهان کشته شد.

AzmoonFree.ir

AzmoonFree.ir

۹۱ ۳ گزینهٔ (۳) علت اصلی کاربردی نامیده شدن منطق است.

۹۲ ۴ هر یک از ما در سراسر زندگی خود به منطق نیاز داریم، زیرا می‌خواهیم درست بیندیشیم.

بررسی سایر گزینه‌ها:

۱) حضور رسانه‌ها در زندگی ما، نیاز انسان را به منطق بیشتر کرده است.

۲) استدلال‌آوری و تعریف کردن بخشی از امور روزمرهٔ ما را شامل می‌شوند. منطق در سراسر زندگی ما حضور دارد.

۳) بخش دوم این عبارت درست است، اما بخش اول نادرست می‌باشد. ما نمی‌توانیم از تمام خطاهای ذهنی جلوگیری کنیم.

۹۳ ۳ وجه تشبیه، به معنای علت تشبیه و همانندسازی است.

بررسی گزینه‌ها:

۱) منطق‌دان به پزشک تشبیه شده از آن جهت که باید در مقابل مغالطه پیشگیری و درمان انجام دهد.

۲) منطق به دوچرخه‌سواری تشبیه شده زیرا مهارت در آن به آموزش عملی نیاز دارد.

۳) مغالطه به بیماری تشبیه شده است که باید از مبتلا شدن به آن پیشگیری کرد و یا در صورت ابتلا، آن را درمان کرد (از طریق پیشگیری، اجتناب‌پذیر است).

۴) در دانشنامهٔ علایی، منطق به ترازو تشبیه شده زیرا صورت اندیشه را ارزیابی می‌کند و می‌سنجد.

۹۴ ۴ تصدیق در پاسخ به استفهام «چرا» می‌آید. گزینه‌های (۱)، (۲) و (۳) تصور و گزینهٔ (۴) تصدیق است.

توجه: رایج بودن یک عرف در منطقه، عبارتی است که به یک تصور اشاره دارد و فاقد حکم و قضاوت است. در صورتی این عبارت به تصدیق تبدیل می‌شد که مثلاً به صورت زیر می‌آمد:

رایج بودن یک عرف در منطقه، عادی است.

۹۵ ۴ در تصدیق حکم و قضاوت وجود دارد ولی در تصور وجود ندارد.

بررسی گزینه‌ها:

۱) خبری است و در آن حکم و قضاوت وجود دارد.

۲) خبری است و در آن حکم و قضاوت وجود دارد.

۳) خبری است و در آن حکم و قضاوت وجود دارد.

۴) امری و انشایی است و تصور است.

۹۶ ۴ هر تصدیقی یک جملهٔ کامل و دارای حکم و قضاوت است و اگر جملهٔ ناقصی باشد، به تصور تبدیل می‌شود.

بررسی سایر گزینه‌ها:

۱) در تصور، به درستی و نادرستی و ارتباط میان مفاهیم کاری نداریم.

۲) هر تصدیق حداقل از ۳ تصور تشکیل شده است. (انسان ناطق است = تصور انسان + تصور ناطق + تصور فعل)

۳) دو بخش اصلی علم منطق، تعریف و استدلال هستند، نه تصور و تصدیق.

۹۷ ۴ **بررسی گزینه‌ها:**

۱) بیت امری است و چیزی تعریف نشده است.

۲) بیت امری است و چیزی تعریف نشده است.

۳) بیت انشایی است و چیزی تعریف نشده است.

۴) مصرع دوم بیت به تعریف خودشناسی پرداخته است. خودشناسی چیست؟ جز خداشناسی نیست.

۹۸ ۳ رئیس جمهور در مقدمهٔ اول به عنوان مفهوم آمده و در مقدمهٔ دوم به عنوان مصداق و فرد خارجی؛ در این صورت نمی‌توانیم از استدلال نتیجهٔ صحیح بگیریم و نتیجهٔ حاصل، مغالطه دارد.

۹۹ ۳ **بررسی سایر گزینه‌ها:**

۱) منطق الفاظ را نیز بررسی می‌کند.

۲) منطق الفاظ را نیز بررسی می‌کند.

۴) الفاظ لزوماً در حیطهٔ صرف و نحو قرار نمی‌گیرند و خود نیز دارای قواعدی هستند که در منطق بررسی می‌شود.

۱۰۰ ۲ به کار بردن اشتباهی دلالت مطابقی یک واژه به جای تضمنی و التزامی، مغالطهٔ توسل به معنای ظاهری است.

عبارت‌های «ج» و «د» چنین مغالطه‌ای ندارند.

در عبارت «الف»، مغالطهٔ توسل به معنای ظاهری مشهود است.

توجه: منظور از می و مطرب در عبارت «ب»، معنای عرفانی آن بوده است نه معنای شراب؛ پس مغالطهٔ توسل به معنای ظاهری رخ داده و از لفظ به جای معنای التزامی آن، معنای مطابقی برداشت شده است.

۱۰۱ ۴ منشأ مغالطهٔ شیوهٔ نگارشی کلمات، حرکت‌گذاری ناصحیح، خطا در قواعد نقطه‌گذاری (عدم رعایت علائم سجاوندی) و غلط‌های املایی است.

بررسی سایر گزینه‌ها:

۱) انتقال کتبی پیام در این نوع مغالطه مد نظر است.

۲) به کار بردن الفاظ هم‌معنی منجر به مغالطهٔ نگارشی کلمات نمی‌شود.

۳) عدم توجه به دلالت‌های گوناگون موجب به دام افتادن در مغالطهٔ توسل به معنای ظاهری می‌شود.

۱۰۲ ۴ جایگاه ویرگول تعیین‌کنندهٔ معنای عبارت است پس مغالطهٔ «شیوهٔ نگارش کلمات» وجود دارد:

۱ـ ساختمان ساخته‌شده توسط مهندسان، تخریب شد.

۲ـ ساختمان ساخته‌شده، توسط مهندسان تخریب شد.

بررسی سایر گزینه‌ها:

۱) امثال دو معنی دارد: ۱ـ نظیر و مانند ۲ـ مجموعهٔ ضرب‌المثل‌ها؛ پس مغالطهٔ «اشتراک لفظ» دارد.

۲) کف کردن دهان دلالت التزامی از خسته شدن بر اثر سخن گفتن زیاد است اما در این‌جا دلالت مطابقی برداشت شده که مغالطهٔ «توسل به معنای ظاهری» است.

۳) مشخص نیست که کودک لباس خودش را مرتب کرد یا لباس پدرش را؟ پس مغالطهٔ «ابهام در مرجع ضمیر» دارد.

AzmoonFree.ir

AzmoonFree.ir

۱۰۴ ۳ **بررسی گزینه‌ها:**

۱) مرجع ضمیر مشخص نیست. شکارچی به آهو شلیک کرد یا پلنگ؟

۲) مرجع ضمیر مشخص نیست. سارا کتاب‌های احمد را به برادر خودش داد یا به برادر احمد؟

۳) به دلیل عدم رعایت علائم سجاوندی، مغالطهٔ شیوهٔ نگارش کلمات ایجاد شده است.

۴) مرجع ضمیر مشخص نیست. کتاب برای گویندهٔ جمله است یا شنونده؟

۱۰۵ ۲ پیش از پرداختن به مبحث تعریف لازم است با نکاتی دربارهٔ مفاهیم و الفاظ آشنا شویم.

۱۰۶ ۲ منطق‌دانان کوشیده‌اند با بررسی انواع خطاهای ذهن و دسته‌بندی آن‌ها، راه‌های جلوگیری از آن‌ها را نشان دهند.

فلسفه

۱۰۷ ۴ با توجه به بند اول صفحهٔ ۲ کتاب فلسفه (۱)، چنین سؤالاتی قبل از بررسی چیستی فلسفه مطرح می‌شوند و اساساً برای مطرح شدن آنان، نیازی به دانستن علم فلسفه به صورت خاص وجود ندارد.

نکته: این سؤالات، در میان اندیشه‌های روزانه خودنمایی می‌کنند. پس نیازی به کنار گذاشتن اندیشه‌های روزانه نیست.

۱۰۸ ۴ سؤالات سطحی و جزئی مربوط به تفکر غیرفلسفی هستند، مثلاً «چرا آب‌ها در اثر گرمای زیاد بخار می‌شوند؟»

سؤالات کلی و اساسی مربوط به تفکر فلسفی هستند، مثلاً «چرا درد و رنج وجود دارد؟ خوشبختی و سعادت در گرو چیست؟ عشق و دوستی امور خیالی و ذهنی هستند؟»

۱۰۹ ۳ تفکر، واسطهٔ رسیدن انسان از مجهولات به معلومات و از پرسش‌ها به پاسخ‌هاست.

در رابطه با گزینهٔ (۲) باید گفت که دانش انسان اگر کامل بود، سؤالی پیش نمی‌آمد و ناقص بودن دانش بشر علت ایجاد سؤال است.

۱۱۰ ۳ مراحل تفکر فلسفی به صورت زیر است:

روبه‌رو شدن با مجهول‌ها و مسئله‌های فلسفی ← طرح پرسش‌های فلسفی ← رجوع به معلومات و تفکر در اندوخته‌ها و انتخاب معلومات مناسب با سؤال ← رسیدن به دریافت فلسفی و تحقق شناخت و معرفت

مراحل تفکر و اندیشه‌ورزی عام به صورت زیر است:

روبه‌رو شدن با مسئله ← طرح سؤال ← تفکر در اندوخته‌ها ← رسیدن به پاسخ

۱۱۱ ۳ **بررسی گزینه‌ها:**

۱) بین مراحل تفکر فلسفه تنها ترتیب و توالی و تعاقب حاکم بوده و رابطهٔ علّی و معلولی ندارند.

۲) رجوع به معلومات و تفکر در اندوخته‌ها در مرحلهٔ سوم صورت می‌گیرد.

۳) روبه‌رو شدن با مجهول، مرحلهٔ اول و عامل شروع این مراحل است.

۴) هدف نهایی در این تفکر، رسیدن به دریافت فلسفی و تحقق شناخت و معرفت است.

۱۱۲ ۴ عبارت صورت سؤال، مربوط به سؤالات دستهٔ دوم یا فطرت ثانی یا سؤالات اساسی و بنیادین است که ملاصدرا پیرامون آن‌ها سخن گفته است.

توجه: دانش فلسفه عهده‌دار بررسی قانونمند این‌گونه سؤالات است و اساساً بررسی این سؤالات، یک کار فلسفی است و حتی اگر یک پزشک یا ریاضی‌دان به دنبال این سؤالات باشد، یک کار فلسفی انجام می‌دهد.

۱۱۳ ۳ شاید اولین بار فیثاغورس که در حدود ۵۸۲ تا ۵۰۰ قبل از میلاد می‌زیست، لفظ فلسفه را به کار برده باشد، اما زمان سقراط این لفظ بیشتر مورد استفاده قرار گرفت.

تلاش‌های بشر برای پاسخ قانونمند به برخی سؤالات اساسی، موجب ظهور دانش فلسفه شد.

AzmoonFree.ir

AzmoonFree.ir

۱۱۳ ۴ شغل سوفیست‌ها:

۱ـ تعلیم سخنوری

۲ـ وکالت

۳ـ شغل‌های دیگر

بررسی سایر گزینه‌ها:

۱) هدف و دغدغهٔ برخی سوفیست‌ها، پیروزی بر رقیب بود.

۲) سوفیست‌ها در استدلال‌های خود، بیشتر از مغالطه استفاده می‌کردند.

۳) در نتیجهٔ فعالیت آنان، گروهی از دانشمندان برای حقیقت و واقعیت ارزش و اعتباری قائل نشدند.

۱۱۴ ۱ با گذشت زمان و پیشرفت دانش‌های مختلف، بر هر یک از شاخه‌های دانش نام ویژه‌ای گذاشته شد و به تدریج کلمهٔ فلسفه فقط برای همین دانش خاص به کار رفت.

بررسی سایر گزینه‌ها:

۲) کوشش‌های سقراط پیرامون پایه‌گذاری فلسفه و مبارزه با سوفیست‌ها بود، نه نام‌گذاری فلسفه.

۳) علت این‌که سقراط خود را سوفیست نخواند، هم‌ردیف نشدن با مغالطه‌گران بود و ربطی به نام‌گذاری فلسفه ندارد.

۴) کنجکاوی و فعالیت بشر در این زمینه، عامل پویایی فلسفه است و علت اصلی نام‌گذاری آن نیست.

۱۱۵ ۱ فلسفه و هر دانشی از دو جهت با سایر دانش‌ها متفاوت و متمایز هستند: موضوع و روش.

موضوع ریاضیات و فلسفه متفاوت است؛ اولی اعداد را می‌سنجد و دومی وجود را بررسی می‌کند.

روش ریاضیات و فلسفه یکسان است؛ در هر دو استفاده از حواس و ابزار به حل مسائل‌شان کمک نمی‌کند و فقط با عملیات فکری و استدلالی باید به جواب مسئله‌ها دست یافت.

موضوع علم منطق، اندیشیدن است که با فلسفه متفاوت است، اما روش هر دو تعقلی است.

موضوع و روش علم شیمی نیز کاملاً با فلسفه متفاوت است.

۱۱۶ ۱ فلسفه از روش عقلی و قیاسی استفاده می‌کند. در فلسفه نمی‌توان از روش تجربی استفاده کرد، زیرا مسائل فلسفی به اصل و اساس جهان مربوط است. پس با توجه به موضوع فلسفه، روش مناسب با آن انتخاب می‌شود.

نزدیک شدن به مجهول و حل مسئله در فلسفه به صورت زیر صورت می‌گیرد:

۱ـ تکیه به توانایی عقل و استدلال‌های عقلی

۲ـ انجام دادن تفکر و تعقل و تجزیه و تحلیل دانسته‌ها

۱۱۷ ۱ دانش فلسفه به لحاظ موضوع خود با سایر علوم متفاوت است؛ پس پاسخ صحیح سؤال گزینه‌ای است که دربارهٔ موضوع فلسفه نادرست باشد.

بررسی گزینه‌ها:

۱) صحیح نیست که بگوییم دانش فلسفه کلاً با ویژگی‌های موجودات کاری ندارد، زیرا فلسفه آن دسته از ویژگی‌هایی را که مربوط به هستی و موجودیت اشیا است، بررسی می‌کند.

۲ و ۴) دانش فلسفه به مطالعهٔ اصل وجود می‌پردازد و موجودیت جهان، طبیعت و انسان را مطالعه می‌کند. بحث دربارهٔ ویژگی‌های خاص موجودات از عهدهٔ فلسفه خارج است و در سایر علوم بررسی می‌شود.

۳) فلسفه به علت این‌که موضوعش عام‌ترین ویژگی موجودات (اصل وجود) است، پایه و اساس مباحث سایر علوم محسوب می‌شود.

۱۱۸ ۴ الف) موضوع علوم غیرفلسفی جزئی است اما فلسفه کلی‌ترین ویژگی‌های موجودات را بررسی می‌کند.

ب) وجود، اساسی‌ترین موضوع فلسفه است و در کنار آن به مباحث حقیقت انسان، جهان و طبیعت نیز می‌پردازد.

۱۱۹ ۳ سؤال‌های فلسفی، سؤال‌هایی بنیادین دربارهٔ کل هستی (جهان و انسان) هستند. سؤال گزینهٔ (۳) مربوط به دانش منطق است.

۱۲۰ ۳ ترتیب مسیر درست تفکر: آگاهی از مجهولات و ندانسته‌ها ـ جست‌وجوی پاسخ سؤال‌ها ـ ارائهٔ استدلال صحیح ـ داشتن معیار برای پذیرش پاسخ

AzmoonFree.ir

AzmoonFree.ir

۱۱۱ ۴ بررسی عبارت‌های نادرست:

الف) فرضیه است.

ب) مسئله است.

ج) فرضیه در صورت تأیید به اصل یا قانون تبدیل می‌شود.

۱۱۲ ۳ برای پذیرش پاسخ‌های اولیهٔ ارائه‌شده به مسئله‌های علمی و تأیید یک فرضیه، باید آن پاسخ‌ها را براساس مشاهدات تجربی، بیازماییم و نتیجه را با یافته‌های مقبول در علم تجربی، مطابقت دهیم. در صورت عدم تطابق و هم‌خوانی، پاسخ ارائه‌شده (فرضیه) پذیرفته نمی‌شود.

۱۱۳ ۴

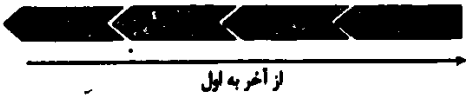

از آخر به اول

۱۱۴ ۲ دومین هدف علم روان‌شناسی، تبیین است که به چرایی اتفاق افتادن یک پدیده اشاره دارد، بنابراین شناسایی علل مؤثر در سختکوشی یا عدم سختکوشی، نشانگر تبیین است.

بررسی سایر گزینه‌ها:

۱) توصیف ← هدف اول

۳) پیش‌بینی ← هدف سوم

۴) کنترل ← هدف چهارم

۱۱۵ ۳ انسان به این دلیل که علاوه بر أبعاد جسمانی، دارای أبعاد غیرجسمانی نیز هست، توصیف دقیق از موضوعات مختلف در او (مسائل روان‌شناسی) دشوارتر از سایر علوم است.

بررسی سایر گزینه‌ها:

۱) پیش‌بینی در اثر توصیف و تبیین امکان‌پذیر است.

۲) پیش‌بینی علت زنگ‌زدگی فلزات آسان‌تر از امید به زندگی است، زیرا به علوم دیگر غیر روان‌شناسی مربوط است.

۴) فعل «وجود ندارد» $\xrightarrow{\text{باید}}$ «وجود دارد»، باشد.

۱۱۶ ۴ استفاده از روش‌های فلسفی نشان‌دهندهٔ به کارگیری عقل برای کسب آگاهی و معرفت است.

۱۱۷ ۳ جست‌وجو ← به دنبال چیزی بودن

نظام‌دار بودن ← تابع قواعد مشخصی بودن

۱۱۸ ۳ تعریف عملیاتی باعث می‌شود که همهٔ افراد با مطالعهٔ آن به برداشت یکسان و یا تقریباً یکسانی برسند. بنابراین گزینهٔ (۳) به تعریف عملیاتی اشاره دارد، زیرا قابلیت اندازه‌گیری شخصیت را امکان‌پذیر می‌کند.

۱۱۹ ۱ گریه کردن قابل مشاهده است، پس نشان‌دهندهٔ رفتار است. اما تصور کردن، افتخار کردن به خود و به یاد مهربانی‌های مادر افتادن، قابل مشاهدهٔ مستقیم نیستند و فرآیند ذهنی محسوب می‌شوند. این حالات اگر نمود بیرونی و قابل مشاهده پیدا کنند، تبدیل به رفتار می‌شوند.

۱۲۰ ۴

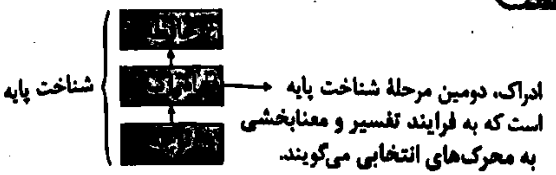

بررسی سایر گزینه‌ها:

۱) توجه

۲) پردازش

۳) تفکر

۱۲۱ ۴ در گزینه‌های (۱)، (۲) و (۳) پردازش ادراکی صورت گرفته است و شناخت شکل‌گرفته پایدار نیست. اما در گزینهٔ (۴) شناخت شکل‌گرفته پایدارتر است، زیرا پردازش مفهومی است.

۱۲۲ ۲ متخصصان نباید مشخصات و اطلاعاتی را که در تحقیقات خود از افراد به دست آورده‌اند، به صورت عمومی و برای دیگران منتشر کنند.

بررسی سایر گزینه‌ها:

۱) در مشاهده تا جای ممکن باید از تعصب یا پیش‌داوری به دور بود.

۳) مصاحبه برخلاف گفت‌وگوی معمولی، هدفمند و سازمان‌یافته است.

۴) آزمون‌ها ابزاری برای کمّی کردن ویژگی‌های روان‌شناختی هستند.

۱۲۳ ۳ دانشمندان با طرح مسئله، موقعیت‌های ناشناخته و مجهول را شناسایی می‌کنند.

۱۲۴ ۳ در مصاحبه، محقق براساس پاسخ دریافت‌شده، پرسش بعدی خود را معلوم و مصاحبه را هدایت می‌کند.

۱۲۵ ۳ دلیل دشواری رسیدن به یافته‌های یکسان در روان‌شناسی، پیچیدگی پژوهش‌های مربوط به انسان، رعایت مسائل اخلاقی، تأثیر «ارزش‌ها» در نگاه و تفسیر پدیده‌های انسانی و ... است.

AzmoonFree.ir